کد کنترل

260

A

260A

«در زمینه مسائل علمی، باید دنبال قلّه بود.»
مقام معظم رهبری

عصر جمعه
۱۴۰۲/۱۲/۰۴

جمهوری اسلامی ایران
وزارت علوم، تحقیقات و فنّاوری
سازمان سنجش آموزش کشور

آزمون ورودی دوره‌های کارشناسی‌ارشد ناپیوسته داخل ـ سال ۱۴۰۳

مهندسی پلیمر (کد ۱۲۵۵ ـ (شناور))

تعداد سؤال: ۲۲۰ — مدت‌زمان پاسخگویی: ۲۴۰ دقیقه

عنوان مواد امتحانی، تعداد و شماره سؤال‌ها

ردیف	مواد امتحانی	تعداد سؤال	از شماره	تا شماره
۱	زبان عمومی و تخصصی (انگلیسی)	۲۵	۱	۲۵
۲	شیمی پلیمر و مهندسی پلیمریزاسیون	۲۰	۲۶	۴۵
۳	مدل‌سازی سیستم‌های پلیمری	۱۵	۴۶	۶۰
۴	تکنولوژی پلیمر (مهندسی‌های الاستومر، پلاستیک و کامپوزیت)	۲۵	۶۱	۸۵
۵	شیمی فیزیک پلیمرها و خواص فیزیکی و مکانیکی پلیمرها	۲۰	۸۶	۱۰۵
۶	پدیده‌های انتقال (مکانیک سیالات، رئولوژی، انتقال حرارت و انتقال جرم)	۲۵	۱۰۶	۱۳۰
۷	ابزار دقیق و کنترل فرایندهای پلیمری	۱۵	۱۳۱	۱۴۵
۸	مهندسی واکنش‌های شیمیایی	۱۰	۱۴۶	۱۶۰
۹	فیزیک رنگ و مبانی ظاهر اشیا	۱۵	۱۶۱	۱۷۵
۱۰	مواد رنگزای آلی	۱۵	۱۷۶	۱۹۰
۱۱	شیمی و تکنولوژی پوشش‌های سطح (شیمی فیزیک پوشش سطح، چاپ و بسته‌بندی، رزین‌های پوشش سطح، خوردگی و پوشش‌های محافظ، مبانی پوشش‌های آلی)	۳۰	۱۹۱	۲۲۰

استفاده از ماشین‌حساب مجاز نیست.

این آزمون، نمره منفی دارد.

حق چاپ، تکثیر و انتشار سؤالات به هر روش (الکترونیکی و ...) پس از برگزاری آزمون، برای تمامی اشخاص حقیقی و حقوقی تنها با مجوز این سازمان مجاز می‌باشد و با متخلفین برابر مقررات رفتار می‌شود.

* داوطلب گرامی، عدم درج مشخصات و امضا در مندرجات جدول زیر، به‌منزله عدم حضور شما در جلسه آزمون است.

اینجانب ..... با شماره داوطلبی ..... با آگاهی کامل، یکسان بودن شماره صندلی خود با شماره داوطلبی مندرج در بالای کارت ورود به جلسه، بالای پاسخنامه و دفترچه سؤال‌ها، نوع و کد کنترل درج‌شده بر روی دفترچه سؤال‌ها و پایین پاسخنامه‌ام را تأیید می‌نمایم.

امضا:

زبان عمومی و تخصصی (انگلیسی):

PART A: Vocabulary.

***Directions**: Choose the word or phrase (1), (2), (3), or (4) that best completes each sentence. Then mark the answer on your answer sheet.*

1- If you want to excel at what you love and take your skills to the next level, you need to make a …….. to both yourself and your craft.
1) commitment 2) passion 3) statement 4) venture

2- It is usually difficult to …….. clearly between fact and fiction in her books.
1) gloat 2) rely 3) raise 4) distinguish

3- Some people seem to lack a moral ……., but those who have one are capable of making the right choice when confronted with difficult decisions.
1) aspect 2) compass 3) dilemma 4) sensation

4- The factual error may be insignificant; but it is surprising in a book put out by a/an …….. academic publisher.
1) complacent 2) incipient 3) prestigious 4) notorious

5- In a society conditioned for instant ……., most people want quick results.
1) marrow 2) gratification 3) spontaneity 4) consternation

6- One medically-qualified official was …… that a product could be so beneficial and yet not have its medical benefit matched by commensurate commercial opportunity.
1) incredulous 2) quintessential 3) appeased 4) exhilarated

7- Some aspects of zoological gardens always …….. me, because animals are put there expressly for the entertainment of the public.
1) deliberate 2) surmise 3) patronize 4) appall

PART B: Cloze Test.

***Directions**: Read the following passage and decide which choice (1), (2), (3), or (4) best fits each space. Then mark the correct choice on your answer sheet.*

Online learning has been around for years, but it really took off during the COVID-19 pandemic. Many schools and universities …….. (8) transition to online learning, and this trend is likely to continue in the future. There are many benefits to online learning, …….. (9) accessibility and flexibility. Students

can learn at their own pace, and from anywhere in the world. Online learning ..... (10) affordable than traditional in-person learning, making education more accessible to a wider range of students.

8- 1) forced to 2) have forced
3) were forced to 4) forcing

9- 1) including increased 2) they include increasing
3) and increase 4) they are increased

10- 1) is also more 2) also to be more
3) which is also more 4) is also so

PART C: Reading Comprehension

***Directions**: Read the following three passages and answer the questions by choosing the best choice (1), (2), (3), or (4). Then mark the correct choice on your answer sheet.*

PASSAGE 1:

The plastics industry has grown rapidly since its inception in the 1940s. But the use of plastics as an engineering material only really started to pick up in the 1970s and has had a much slower underlying growth than for the commodity industry e.g. packaging, closures, etc.In this industry the advantage of material consistency and uniformity, full three dimensional net-shape capability and mass production of plastics are exploited to the full. However, plastics in general are weaker and more costly than traditional materials and people still retain a 'bad image' of them because of their previous misuse. In the past, and to a certain extent today, plastic engineering components have been designed to directly replace components in traditional engineering materials, leading to poor performance and costly reproduction. For effective material substitution, the designer using plastics has to appreciate their benefits as well as their limitations. Today, designs are being produced that are not only unique to plastics but are also out-performing designs in traditional materials.

Plastics are chemicals and are named after their chemical constituents. This leads to rather long 'tongue-twisting' names for most plastics.As a consequence, the plastics industry uses acronyms to abbreviate the chemical names or resorts to trade names. A polymer is a large macro-molecule built up of repeated smaller structural units called monomers.

11- The word "inception" in paragraph 1 is closest in meaning to ..... .
1) profit 2) growth
3) application 4) emergence

12- The word "them" in paragraph 1 refers to ..... .
1) people 2) plastics
3) materials 4) components

13- What does the author mean by the term "tongue-twisting" in paragraph 2?
1) Hard to write 2) Hard to memorize
3) Difficult to pronounce 4) Difficult to understand

14- According to the passage, which of the following statements is true?

1) The application of plastics in engineering became widespread in the 1940s.
2) Nowadays, designs produced are almost only unique to traditional materials.
3) The plastics industry uses trade names or the complete form of the chemical names.
4) Generally, traditional materials are stronger and less expensive than plastics.

15- The passage provides sufficient information to answer which of the following questions?

I. Why do most plastics have long names?
II. How plastics came to be invented?
III. Why is it important for designers to understand plastics' benefits and limitations?

1) I and III 2) II and III 3) Only III 4) I and II

PASSAGE 2:

Synthetic polymers can be denoted as the materials of the 20th century. Since World War II, the production volume of polymers has increased by a factor of 50 to a current value of more than 120 million tonnes annually. [1] The consumption per capita has also increased over the years to a worldwide average of approximately 20 kg per annum in the year 2000. In terms of volumetric output, the production of polymers exceeds that of iron and steel. The enormous growth of synthetic polymers is due to the fact that they are lightweight materials, act as insulators for electricity and heat, cover a wide range of properties from soft packaging materials to fibers stronger than steel, and allow for relatively easy processing. [2]

The polymer market can be divided into thermoplastics and thermosets. [3] The major thermoplastics include high-density polyethylene (HDPE), low-density polyethylene (LDPE), polyethylene terephthalate (PET), polypropylene (PP), polystyrene (PS and EPS), and styrene copolymers (ABS, SAN). The total Western European demand for thermoplastics was 37.4 million tonnes in 2002, a growth of about 9% as compared to 2001. Thermoplastics are used not only in the manufacture of many typical plastics applications such as packaging and automotive parts, but also in non-plastic applications such as textile fibers and coatings. [4] These non-plastic applications account for about 14% of all thermoplastics consumed.

16- The word "that" in paragraph 1 can be substituted by ..... .

1) steel 2) average
3) production 4) volumetric output

17- According to paragraph 2, the major thermoplastics include ..... .

1) ABS, PP, and PVC 2) HDPE, PET and EPS
3) PS, PMMA and LDPE 4) SBR, HDPE and SAN

18- According to the passage, which of the following statements is true?

1) Western European demand for thermoplastics was 37.4 million tonnes in 2001.
2) The production volume of polymers is more than 120 million tonnes per capita.
3) The fact that synthetic polymers cover a wide range of properties contributes to their growth.
4) The consumption of polymers has increased since WWII to an average of approximately 20 kg in the early 20th century.

19- The passage will probably continue, after paragraph 2, with which of the following topics?

1) Thermosets and their applications
2) The fluctuations of the polymer market
3) The importance of the synthetic polymers
4) The reason behind the growth of polymer

20- In which position marked by [1], [2], [3] or [4], can the following sentence best be inserted in the passage?

Moreover, parts with complex shapes can be made at low cost and at high speed by shaping polymers or monomers in the liquid state.

1) [1] 2) [2] 3) [3] 4) [4]

PASSAGE 3:

'Ageing' is a term used in many branches of polymer science and engineering when the properties of the polymer change over a period of time. The changes may be observed in engineering properties such as strength and toughness; in physical characteristics such as density; or in chemical characteristics such as reactivity towards aggressive chemicals. The origins of the changes may be independent of the surrounding environment and may be chemical, as in the case of the progressive cure of a thermosetting material, or physical, as in the case of a rapidly cooled polymer undergoing volumetric relaxation. In other cases the changes may be the result of interaction with the environment, such as when oxidation leads to chain scission. Sometimes a number of age-related phenomena operate simultaneously and/or interactively.

Physical ageing is probably the most common form of ageing. It occurs when a polymer is in a non-equilibrium state and is caused by molecular relaxations that are biased in the direction required to drive the material closer to equilibrium. This phenomenon is very common and is encountered in thermoplastics mouldings that have been cooled rapidly from an elevated temperature during the shaping operation. The material, in the form of a hot melt, is processed by passing it through a die (extrusion) or into a closed mould. After shaping, the material is cooled rapidly. In the case of amorphous polymers, the material is still cooling rapidly when the temperature drops below the glass transition temperature, Tg. Once below Tg, the rate of molecular relaxation is too slow to keep pace with the changes required if the material is to remain at thermodynamic equilibrium.

21- According to paragraph 1, the change over a period of time that may be observed in engineering properties such as strength is called ..... .

1) ageing 2) density
3) toughness 4) reactivity

22- The word "amorphous" in paragraph 2 is closest in meaning to ..... .

1) heat-resistant 2) water-resistant
3) without a clearly defined form 4) without clearly identified molecules

23- According to the passage, what is probably the most frequent type of ageing?

1) surface 2) chemical
3) physical 4) thermal

24- According to the passage, which of the following statements is true?

1) In a rapidly cooled polymer undergoing volumetric relaxation, the change is chemical.
2) Thermoplastics mouldings that have been cooled rapidly after the shaping operation endure longer.
3) The origins of the changes may be physical, as in the case of the progressive cure of a thermosetting material.
4) The environment may play a part in changing the properties of the polymer, for example when oxidation leads to chain scission.

25- The passage provides sufficient information to answer which of the following questions?

I. What is the definition of oxidation?
II. When does physical ageing happen?
III. Who first used the term ageing in the context of polymer engineering?

1) Only I 2) Only II 3) Only III 4) II and III

شیمی پلیمر و مهندسی پلیمریزاسیون:

۲۶- در پلیمریزاسیون رادیکالی، غلظت $[m^{\bullet}]$ متناسب با کدام مورد است؟

۱) $\frac{k_d}{k_t}\times[M]^{\frac{1}{2}}$
۲) $\frac{k_d}{k_t}\times[I]^{\frac{1}{2}}$
۳) $\sqrt{\frac{k_d}{k_t}}\times[I]^{2}$
۴) $\sqrt{\frac{k_d}{k_t}}\times[M]^{\frac{1}{2}}$

۲۷- در پلیمریزاسیون رادیکالی، واکنش‌های انتقال به مونومر و حلال چه اثری بر روی ساختار پلیمر دارد؟

۱) درجه تبلور را افزایش می‌دهد.
۲) توزیع وزن مولکولی را باریک می‌کند.
۳) باعث کاهش وزن مولکولی می‌شود.
۴) پلیمرهای سنتزشده، شاخه‌ای می‌شوند.

۲۸- ساختار شیمیایی نایلون‌های آلیفاتیک، به کدام مورد از پلیمرهای طبیعی شباهت دارد؟

۱) قندها
۲) آلجینات‌ها
۳) پروتئین‌ها
۴) سلولزها و مشتقات آن

۲۹- نیمه‌عمر شروع‌کننده‌های حرارتی روش پلیمریزاسیون رادیکالی، به چه عواملی بستگی دارد؟

۱) غلظت شروع‌کننده و دما
۲) ثابت سرعت شکست شروع‌کننده و دما
۳) غلظت مونومر و غلظت شروع‌کننده
۴) ثابت سرعت شکست شروع‌کننده و غلظت مونومر

۳۰- کوپلیمر یک‌درمیانِ اتیلن پروپیلن، به چه روشی به‌دست می‌آید؟

۱) کوپلیمریزاسیون منظم فضایی اتیلن پروپیلن در زیر صفر
۲) کوپلیمریزاسیون کاتیونی اتیلن پروپیلن در $-110\,^{\circ}C$
۳) کوپلیمریزاسیون رادیکالی اتیلن پروپیلن تحت فشار
۴) هیدروژناسیون سیس یا ترانس۱ و ۴- پلی‌ایزوپرن

۳۱-

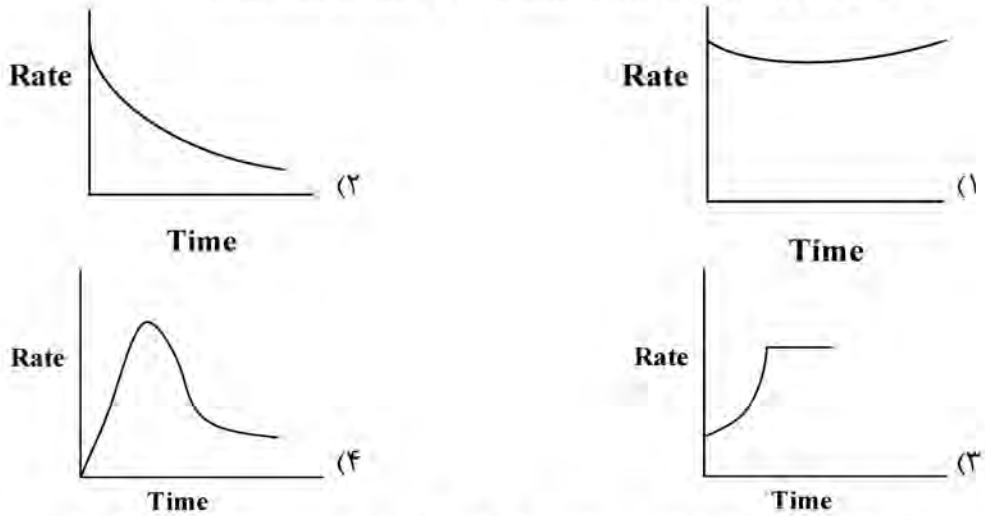

کدام منحنی زیر برای کارکرد یک کاتالیست زیگلر ـ ناتا، مناسب است؟

۳۲- مراحل انجام پلیمریزاسیون رادیکالی، درصورتی‌که واکنش‌های انتقال زنجیر وجود داشته باشند، به‌ترتیب کدام‌اند؟

۱) شروع ـ انتقال ـ انتشار ـ اختتام
۲) شروع ـ انتشار ـ انتقال ـ اختتام
۳) شروع ـ انتقال ـ اختتام ـ انتشار
۴) انتشار ـ شروع ـ انتقال ـ اختتام

۳۳- کلسیم استئارات، به‌عنوان نرم‌کننده PVC استفاده می‌شود. نمونه‌ای از PVC، دارای متوسط عددی وزن مولکولی ۲۵,۰۰۰ است. متوسط عددی وزن مولکولی متوسط عددی مخلوط چقدر است؟ (MW = ۶۰۶ کلسیم استئارات)

۱) ۱۳۸/۵
۲) ۱۵۴/۵
۳) ۲۳۲/۵
۴) ۲۷۰/۵

۳۴- کدام مورد، به طول زنجیر سینتیکی اشاره دارد؟

۱) حداقل زنجیره‌های پلیمری که به ازای یک رادیکال به‌وجود می‌آیند.
۲) حداکثر زنجیره‌های پلیمری که به ازای یک رادیکال به‌وجود می‌آیند.
۳) حداقل مولکول‌های مونومر مصرف‌شده به ازای هر رادیکال که زنجیر را شروع می‌کند.
۴) تعداد متوسط مولکول‌های مونومر مصرف‌شده (پلیمرشده) به ازای هر رادیکال که زنجیر را شروع می‌کنند.

۳۵- در یک واکنش کوپلیمریزاسیون زنجیره‌ای، $r_1 = r_2 = 0/5$ است. در ابتدا، ۲ مول مونومر A و ۱ مول مونومر B در راکتور وجود دارد. پس از ۶۷٪ پیشرفت واکنش، یک مول دیگر از مونومر B اضافه می‌شود. در انتهای واکنش، کدام زنجیره‌های پلیمری به‌وجود می‌آیند؟

۱) هموپلیمرهایی از مونومر اول
۲) هموپلیمرهایی از مونومر دوم
۳) کوپلیمرهایی با ترکیب ۵۰٪
۴) کوپلیمرهایی با ترکیب ۶۷٪

۳۶- درخصوص پدیده ژل در پلیمریزاسیون پلی‌متیل متاکریلات، کدام مورد درست است؟

۱) نمودار لگاریتم درجه تبدیل ـ زمان، زمانی که سینتیک کلاسیک باشد، خطی است.
۲) پس از پدیده ژل، دسترسی اجزای موجود در واکنش به راحتی صورت نمی‌گیرد و واکنش بیشتر از مباحث فیزیکی پیروی می‌کند.
۳) نقطه شکست نمودار ویسکوزیته توده ـ تبدیل، معرف غلظتی است که در آن، گره‌خوردگی رخ داده و نماینده شروع پدیده ژل است.
۴) با افزایش شیب در نمودار درصد تبدیل ـ زمان یا رسم مماس بر منحنی در درصد تبدیل‌های بالا و پایین، پدیده ژل قابل شناسایی است.

۳۷- فرضیه حالت شبه‌پایدار، بر پایه چه تخمین‌هایی استوار است؟

۱) میزان ثابت رادیکال‌ها ـ سرعت یکسان شروع و اختتام

۲) میزان رادیکال‌ها در حد صفر ـ سرعت یکسان شروع و اختتام

۳) میزان ثابت رادیکال‌ها ـ سرعت بسیار پایین‌تر شروع نسبت به اختتام

۴) میزان رادیکال‌ها در حد صفر ـ سرعت بسیار پایین‌تر شروع نسبت به اختتام

۳۸- در پلیمریزاسیون شاخه‌ای مونومری عاملدار با میزان عاملداری برابر با $f = ۴$ در درصد تبدیل کامل و حالت استوکیومتری، میزان متوسط وزنی درجه پلیمریزاسیون ۱۲۵ است. میزان متوسط عددی درجه پلیمریزاسیون چقدر است؟

۱) ۱۰۰ ۲) ۱۱۰

۳) ۱۱۲ ۴) ۱۱۵

۳۹- در یک پژوهش، در حین سنتز پلیمر، نمونه‌گیری انجام شد و شاخص پراکندگی در ابتدای واکنش، ۱/۶۸ بوده و در انتهای واکنش به ۳/۲۴ رسید. در مورد پلیمریزاسیون، چه می‌توان گفت؟

۱) در حضور کاتالیست انجام شده است.

۲) رادیکالی آزاد با اختتام از نوع ترکیب است.

۳) رادیکالی آزاد با اختتام از نوع تسهیم نامتناسب است.

۴) از نوع زنجیره‌ای است که منجر به شاخه‌ای شدن زنجیره‌ها شده است.

۴۰- در یک واکنش پلیمریزاسیون مرحله‌ای مونومرهای دوعاملی، درصورتی‌که واکنش در درجه پلیمریزاسیون ۳۰ و درجه تبدیل ۹۹ درصد به‌دلیل عدم رعایت استوکیومتری متوقف شود، نسبت غلظت اولیه مونومر محدودکننده به مونومر دیگر، چقدر بوده است؟

۱) ۰/۹ ۲) ۰/۹۹

۳) ۰/۹۵ ۴) ۱

۴۱- در یک واکنش یورتان‌شدن توسط یک دی ایزوسیانات و یک دی‌ال در شرایط استوکیومتری و مقدار اولیه ۱۰ مول از هر مونومر، با فرض کامل‌شدن واکنش، چند میلی‌لیتر محصول جانبی کوچک مولکول تولید می‌شود؟

۱) صفر ۲) ۹۰

۳) ۱۸۰ ۴) ۳۶۰

۴۲- در واکنش پلیمریزاسیون رادیکالی، با افزایش غلظت شروع‌کننده، سرعت واکنش و وزن مولکولی به‌ترتیب چه تغییری می‌یابد؟

۱) کاهش ـ افزایش ۲) کاهش ـ کاهش

۳) افزایش ـ افزایش ۴) افزایش ـ کاهش

۴۳- برتری روش یرزلیوف ـ راسکین در تعیین فعالیت مونومرها در واکنش‌های کوپلیمریزاسیون نسبت به روش فاینمن ـ راس، درنظر گرفتن کدام مورد است؟

۱) واکنش‌های انتقال به مونومر ۲) رزونانس و پایداری نسبی مونومرها

۳) رفتار متقارن و یکسان برای هر دو مونومر ۴) ممانعت فضایی مونومرهای دارای استخلاف

۴۴- کدام مورد درخصوص پلیمریزاسیون‌های مرحله‌ای، قطعاً درست است؟

۱) افزایش عاملیت، باعث افزایش دمای راکتور می‌شود.

۲) افزایش عاملیت، باعث کاهش درجه تبدیل می‌شود.

۳) وزن مولکولی در حین شبکه‌ای شدن، به بی‌نهایت میل می‌کند.

۴) پلیمریزاسیون مونومرهای با عاملیت بیشتر از ۲، به سمت ژل‌شدن می‌رود.

۴۵- در تهیه پلی‌استرهای خطی در حالت استوکیومتری، متوسط عددی درجه پلیمریزاسیون ۵۰۰ به‌دست آمده است. متوسط وزنی درجه پلیمریزاسیون و شاخص پراکندگی به‌ترتیب کدام است؟

۱) ۱۹۹۸ و ۱/۵ ۲) ۹۹۹ و ۱/۹۹۸ ۳) ۹۹۹ و ۲ ۴) ۱۹۹۸ و ۲

مدل‌سازی سیستم‌های پلیمری:

۴۶- فرم گسسته معادله دیفرانسیل نشان‌داده‌شده زیر، برای حل به روش عددی ضمنی، کدام مورد است؟ (اندیس i شمارنده مکان و اندیس j شماره زمان است.)

$$\frac{\partial T}{\partial T}=\frac{\partial^2 T}{\partial x^2}+\frac{\partial T}{\partial x}+T$$

۱) $\frac{T_i^j-T_i^{j-1}}{\Delta t}=\frac{T_{i+1}^j-2T_i^j+T_{i-1}^j}{\Delta x^2}+\frac{T_{i+1}^j-T_{i-1}^j}{2\Delta x}+T_i^j$

۲) $\frac{T_i^{j+1}-T_i^j}{\Delta t}=\frac{T_{i+1}^j-2T_i^j+T_{i-1}^j}{\Delta x^2}+\frac{T_{i+1}^j-T_{i-1}^j}{2\Delta x}+T_i^j$

۳) $\frac{T_i^{j+1}-T_i^j}{\Delta t}=\frac{T_{i+1}^{j+1}-2T_i^{j+1}+T_{i-1}^{j+1}}{2\Delta x}+\frac{T_{i+1}^{j+1}-T_{i-1}^{j+1}}{\Delta x}+T_i^{j+1}$

۴) $\frac{T_i^j-T_i^{j-1}}{\Delta t}=\frac{T_{i+1}^j-2T_i^j+T_{i-1}^j}{2\Delta x}+\frac{T_{i+1}^j-T_i^j}{\Delta x}+T_i^j$

۴۷-

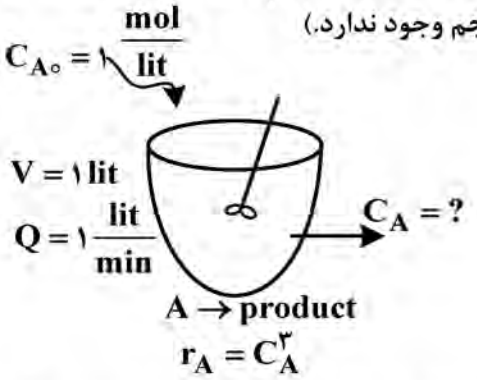

برای راکتور CSTR نشان‌داده‌شده با استفاده از روش نیوتن و حدس اولیه $\frac{1}{2}$، غلظت حالت پایدار در خروجی بعد از یک مرحله محاسبه، کدام خواهد بود؟ (تغییر حجم وجود ندارد.)

۱) $\frac{2}{7}$

۲) $\frac{4}{7}$

۳) $\frac{5}{7}$

۴) $\frac{9}{14}$

۴۸-

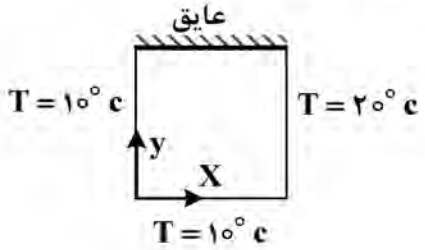

شکل عمومی تابع توزیع دمای به‌دست‌آمده از روش تفکیک متغیرها برای ستون بلند با سطح مقطع مربعی به ضلع L و با شرایط مرزی نشان‌داده‌شده، چگونه است؟

۱) $T(x,y)=10+\sum_{n=1}^{\infty}C_n\sinh(\frac{n\pi}{L}x)\cos(\frac{n\pi}{L}y)$

۲) $T(x,y)=10+\sum_{n=1}^{\infty}C_n\sinh(\frac{n\pi}{L}x)\sin(\frac{n\pi}{L}y)$

۳) $T(x,y)=10+\sum_{n=1}^{\infty}C_n\sinh(\frac{n\pi}{L}y)\sin(\frac{n\pi}{L}y)$

۴) $T(x,y)=10+\sum_{n=1}^{\infty}C_n\sinh(\frac{n\pi}{L}y)\cos(\frac{n\pi}{L}y)$

۴۹-

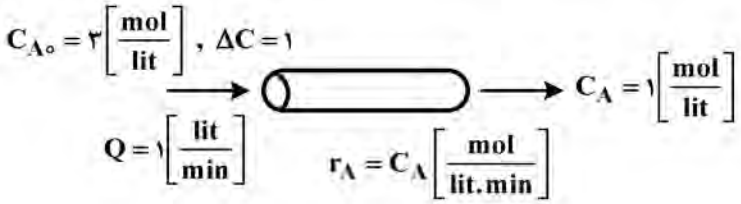

با استفاده از روش سیمسون، $\frac{1}{3}$ حجم راکتور لوله‌ای که در آن واکنش، حجم ثابت درجه اولی انجام می‌شود، با توجه به اطلاعات داده‌شده، کدام است؟

۱) ۱

۲) $\frac{4}{3}$

۳) $\frac{7}{6}$

۴) $\frac{10}{9}$

۵۰-

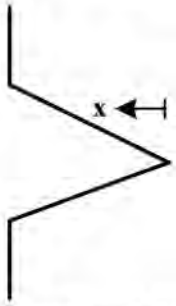

معادله حاکمه توزیع دما در یک پره، با معادله زیر داده می‌شود. جواب معادله دیفرانسیل کدام مورد است؟

$$\frac{d}{dx}\left(x^2\frac{dT}{dx}\right) - 2T = 0$$

۱) $\frac{c_1}{x} + c_2x^3$

۲) $\frac{c_1}{x} + \frac{c_2}{x^2}$

۳) $T = c_1x + \frac{c_2}{x^2}$

۴) $T = c_1x + c_2x^3$

۵۱- معادله دیفرانسیل زیر، از روش عددی تفاضل‌های محدود با تقریب کرانک ـ نیکلسون (Crank-Nicolson) حل می‌شود. تقریب $\frac{\partial^2 u}{\partial x^2}$، کدام مورد است؟ (i، شمارنده، جهت x و m، شمارنده t است و m از صفر شروع می‌شود.)

$$\frac{\partial u}{\partial t} = \frac{\partial^2 u}{\partial x^2}$$

$t = 0 \quad u = u_i$

$x = 0 \quad u = u_a$

$x = L \quad u = u_b$

۱) $\frac{1}{2}\left[\left.\frac{\partial^2 u}{\partial x^2}\right|_{i,m} + \left.\frac{\partial^2 u}{\partial x^2}\right|_{i,m+1}\right]$

۲) $\frac{1}{2}\left[\left.\frac{\partial^2 u}{\partial x^2}\right|_{i,m-1} + \left.\frac{\partial^2 u}{\partial x^2}\right|_{i,m+1}\right]$

۳) $\frac{1}{2}\left[\left.\frac{\partial^2 u}{\partial x^2}\right|_{i,m-1} + \left.\frac{\partial^2 u}{\partial x^2}\right|_{i,m}\right]$

۴) $\frac{1}{2}\left[\left.\frac{\partial^2 u}{\partial x^2}\right|_{i,m-2} + \left.\frac{\partial^2 u}{\partial x^2}\right|_{i,m-1}\right]$

۵۲-

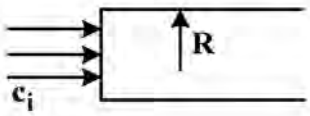

جریان آب‌نمک وارد یک لوله پلیمری نیمه‌تروا می‌شود. یون نمک از دیواره عبور می‌کند. شرط مرزی تغییرات غلظت روی دیواره و در محور لوله، کدام است؟

۱) $r=0 \Rightarrow c=c_i \ \& \ r=R \Rightarrow -D\frac{\partial c}{\partial r}=0$

۲) $r=0 \Rightarrow \frac{\partial c}{\partial r}=0 \ \& \ r=R \Rightarrow -D\frac{\partial c}{\partial r}=kc$

۳) $r=0 \Rightarrow c=0 \ \& \ r=R \Rightarrow -D\frac{\partial c}{\partial r}=kc$

۴) $r=0 \Rightarrow \frac{\partial c}{\partial r}=0 \ \& \ r=R \Rightarrow -D\frac{\partial c}{\partial r}=k\Delta c$

۵۳- دستگاه معادلات دیفرانسیل زیر با روش عددی اولر بهبودیافته (هیون) با $\Delta t = 0/1$ حل می‌شود. در $t = \Delta t$ مقدار y_1 و y_2، کدام است؟

$$\begin{cases} \frac{dy_1}{dt} = -y_1 + 2y_2 \\ \frac{dy_2}{dt} = y_1 - 3y_2 \end{cases}$$

$$t=0 \quad y=\begin{bmatrix}1\\0\end{bmatrix}$$

۱) $\begin{bmatrix}0/9\\0/1\end{bmatrix}$

۲) $\begin{bmatrix}0/95\\0/05\end{bmatrix}$

۳) $\begin{bmatrix}0/96\\0/04\end{bmatrix}$

۴) $\begin{bmatrix}0/915\\0/08\end{bmatrix}$

۵۴- درنظر است از اعداد جدول، یک چندجمله‌ای گذرانده شود. «بهترین درجه چندجمله‌ای» و همچنین «درجه چندجمله‌ای براساس روش لاگرانژ»، به‌ترتیب، کدام است؟

x	y
0	0/01
1	0/98
2	2/01
3	3/02
4	3/99

۱) ۱ و ۳

۲) ۱ و ۴

۳) ۲ و ۳

۴) ۲ و ۴

۵۵- معادله جبری $f(x)=0$، از روش عددی سکانت حل می‌شود و اعداد جدول زیر به‌دست می‌آید. حدس بعدی x_4، چقدر است؟

m	x	f(x)
0	0/5	–
1	0/6	0/1
2	0/57	0/04
3	0/56	+0/02
4	x_4	

۱) ۰/۵۴

۲) ۰/۵۵

۳) ۰/۵۴۵

۴) ۰/۵۵۵

۵۶- اگر معادله دیفرانسیل $\frac{d^2y}{dx^2}+3\frac{dy}{dx}+2y=0$، با تغییر متغیر $z=\frac{dy}{dx}$ به‌صورت ماتریسی نوشته شود، مقادیر مشخصه این دستگاه در یک ماتریس قطری، کدام است؟

۱) $\begin{bmatrix}-1 & 0\\0 & -2\end{bmatrix}$

۲) $\begin{bmatrix}1 & 0\\0 & 2\end{bmatrix}$

۳) $\begin{bmatrix}-2 & 0\\0 & -3\end{bmatrix}$

۴) $\begin{bmatrix}2 & 0\\0 & 3\end{bmatrix}$

۵۷- معادله دیفرانسیل Laguerre عبارت است از: $xy'' + (1-x)y' + ny = 0 \quad n > 0$. کدام مورد، تابع وزنی برای متعامد بودن پاسخ‌های این معادله است؟

۱) 1

۲) x

۳) e^{-x}

۴) پاسخ‌ها نمی‌توانند متعامد باشند.

۵۸- معادله حاکمه توزیع گذرای غلظت در یک پوشش، عبارت است از:

$$\frac{\partial c}{\partial t} = \frac{\partial^2 c}{\partial x^2} + R \ , \ t = 0 \quad c = c_i \ , \ x = 0 \quad \frac{\partial c}{\partial x} = 0 \ , \ x = L \quad c = c_0$$

کدام مورد، می‌تواند توزیع غلظت باشد؟

۱) $\frac{1}{2}R(L^2 - x^2) + \sum_{n=0}^{\infty} A_n \sin \lambda_n x \, e^{-\lambda n^2 t}$

۲) $\frac{1}{2}R(L - x) + \sum_{n=0}^{\infty} A_n \cos \lambda_n x \, e^{-\lambda n^2 t}$

۳) $\frac{1}{2}R(L^2 - x^2) + \sum_{n=0}^{\infty} A_n \cos \lambda_n x \, e^{-\lambda n^2 t}$

۴) $\frac{1}{2}R(L - x) + \sum_{n=0}^{\infty} A_n \sin \lambda_n \, e^{-\lambda n^2 t}$

۵۹-

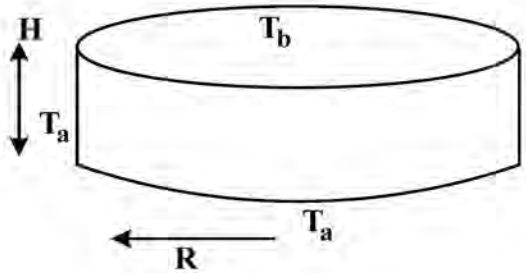

کدام مورد، توزیع دمای پایدار در یک استوانه کوتاه توپر مطابق شکل زیر را نشان می‌دهد؟ (دمای سطح بالا، T_b و دمای سطح پایین و سطح جانبی، T_a است.)

۱) $T_a + \sum_{n=1}^{\infty} C_n \, Y_0(\lambda_n r) \cos \lambda_n z$

۲) $T_a + \sum_{n=1}^{\infty} C_n \, Y_0(\lambda_n r) \sin \lambda_n z$

۳) $T_a + \sum_{n=1}^{\infty} C_n \, J_0(\lambda_n r) \cos h \, \lambda_n z$

۴) $T_a + \sum_{n=1}^{\infty} C_n \, J_0(\lambda_n r) \sin h \, \lambda_n z$

۶۰- کدام شرط مرزی در معادلات دیفرانسیل، همگن (هموژن) است؟

۱) $x = a \Rightarrow -D\frac{\partial c}{\partial x} = kc$

۲) $x = a \Rightarrow -D\frac{\partial c}{\partial x} = R_0$

۳) $x = a \Rightarrow -k\frac{\partial T}{\partial x} = \overline{q}$

۴) $x = a \Rightarrow -k\frac{\partial T}{\partial x} = h(T - T_\infty)$

تکنولوژی پلیمر (مهندسی‌های الاستومر، پلاستیک و کامپوزیت):

۶۱- کدام مورد زیر در رابطه با سامانه‌های پخت گوگردی، درست است؟

۱) سامانه کارا (Efficient)، دارای مقاومت حرارتی بالا است که ناحیه پلاتو را افزایش می‌دهد.

۲) سامانه متداول (Conventional)، دارای مقاومت پارگی و سایشی بالا است که طول پیوندهای گوگرد ـ گوگرد در آن کاهش می‌یابد.

۳) سامانه نیمه کارا (Semi-Efficient)، دارای مقاومت سایشی بالا است که مسبب آن پیوندهای مونوسولفیدی در شبکه الاستومری است.

۴) سامانه متداول (Conventional)، دارای مقاومت خستگی دینامیکی کم و رزیلیانس بالا، به علت حضور پیوندهای پلی‌سولفایدی است.

۶۲- باتوجه به معادله حالت الاستیسیته لاستیک، کدام رابطه زیر، درست است؟

۱) $\left(\frac{\partial H}{\partial L}\right)_{T,P} = \frac{\alpha T}{۳}\left(\frac{\lambda^۳ + ۲}{\lambda^۳ - ۱}\right)$

۲) $\left(\frac{\partial H}{\partial L}\right)_{T,P} = \frac{\alpha T}{۲}\left(\frac{۱}{\lambda^۲} - ۱\right)$

۳) $\left(\frac{\partial H}{\partial L}\right)_{T,P} = \frac{\alpha T}{۲}\left(\frac{\lambda^۲ + ۲}{\lambda^۲ - ۱}\right)$

۴) $\left(\frac{\partial H}{\partial L}\right)_{T,P} = \frac{\alpha T}{۳}\left(\frac{۱}{\lambda^۲} - ۱\right)$

۶۳- یک قطعه لاستیکی ولکانیزه‌شده توسط یک سامانه شبکه‌ای‌کننده پراکسیدی با طول اولیه $L_\circ$ در دمای $۲۵^\circ C$ تحت تنش کششی در جهت طول قرار داده شده است، به‌طوری که طول آن به L افزایش یافته است. میزان تغییر حجم قطعه در این فرایند ناچیز می‌باشد و در حین کشش، نمونه با افزایش دما مواجه می‌شود. اگر گرمای ویژه قطعه C_p باشد و مقدار کار انجام شده در این فرایند در واحد حجم آن $w = \frac{۱}{۲}NRT\left(\lambda^۲ + \frac{۲}{\lambda} - ۳\right)$ باشد، کدام رابطه زیر، درست است؟

۱) $\Delta T = \frac{T}{۲C_p}\left(\frac{L_\circ^۲}{L} - \frac{۲L_\circ}{L}\right)$

۲) $\Delta T = \frac{T^۲}{۲C_p}\left(\frac{L}{L_\circ^۲} - \frac{۲L_\circ}{L}\right)$

۳) $\left(\frac{\partial s}{\partial L}\right)_T = -\frac{۱}{۲}NR\left(\frac{L}{L_\circ^۲} - \frac{۲L_\circ}{L}\right)$

۴) $\left(\frac{\partial s}{\partial L}\right)_T = -NR\left(\frac{L}{L_\circ^۲} - \frac{۲L_\circ}{L}\right)$

۶۴- یک آمیزهٔ لاستیکی بر پایه لاستیک بوتادی‌ان، در دمای $۱۵۰^\circ C$ و $۱۶۰^\circ C$ ولکانیزه شده و زمان رسیدن به مدول ۱۰۰٪، به‌ترتیب ۳۶ و ۲۴ دقیقه اندازه‌گیری شده است. اگر دمای ولکانیزاسیون به $۱۸۰^\circ C$ افزایش داده شود، زمان برای رسیدن به مدول ۱۰۰٪، تقریباً چند دقیقه است و زمان اسکورچ چگونه تغییر می‌کند؟

۱) ۶ ـ کوتاه‌تر ۲) ۱۰ ـ کوتاه‌تر ۳) ۶ ـ بلندتر ۴) ۱۶ ـ بلندتر

۶۵- کشسانی در الاستومرها و جامدات الاستیک، شامل چه سازوکارهایی است؟

۱) کاهش آنتروپی ـ کاهش انرژی داخلی ۲) کاهش آنتروپی ـ افزایش انرژی داخلی

۳) افزایش آنتروپی ـ کاهش انرژی داخلی ۴) افزایش آنتروپی ـ افزایش انرژی داخلی

۶۶- افزایش حضور ریزساختار ۱ و ۲ وینیل در زنجیر لاستیک SBR سبب ..... فراورش و ..... مقاومت سایشی آمیزه لاستیکی پرنشده بعد از ولکانش می‌شود.

۱) سهولت ـ کاهش ۲) سهولت ـ افزایش

۳) دشواری ـ افزایش ۴) دشواری ـ کاهش

۶۷-

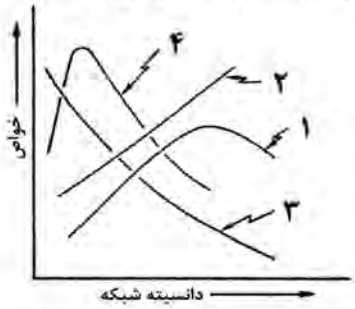

روند تغییرات استحکام، مقاومت پارگی، مدول کشسانی و مقدار کرنش مانا در یک آمیزه لاستیکی پرنشده، طبق شکل زیر چگونه است؟

۱) ۲، ۳، ۴، ۱
۲) ۳، ۴، ۱، ۲
۳) ۳، ۲، ۴، ۱
۴) ۲، ۳، ۱، ۴

۶۸- در فرایند اختلاط یک آمیزه لاستیکی بر روی غلتک، چگونه می‌توان تنش برشی بیشتری به آمیزه لاستیکی وارد کرد؟

۱) کاهش سرعت غلتک‌ها
۲) کاهش فاصله بین غلتک‌ها
۳) افزایش مرحله‌ای مواد آمیزه روی غلتک
۴) چاقو زدن و خارج کردن آمیزه و ورود مجدد آن به غلتک

۶۹- برای یک اکسترودر صنعتی با قطر ۱۲۰ میلی‌متر که سرعت خطی چرخش آن $0/5 \frac{m}{s}$ است، عمق ناحیه خوراک آن ۱۵٪ قطر مارپیچ است و نسبت تراکم ۳ دارد، شدت برش متوسط، چند معکوس ثانیه (S^{-1}) است؟

۱) ۲۸/۱
۲) ۳۰/۲
۳) ۸۳/۳
۴) ۲۴۳/۶

۷۰- میزان توان مصرفی در مدل ایزوترم نیوتنی با دورپیچ، قطر مارپیچ و عمق کانال چه نسبتی دارد؟

۱) با دور و قطر، نسبت معکوس و با عمق کانال، نسبت مستقیم دارد.
۲) با مجذور دور و مجذور قطر مارپیچ، نسبت مستقیم و با عمق کانال، نسبت عکس دارد.
۳) با مکعب دور و قطر مارپیچ، نسبت مستقیم و با عمق کانال، نسبت عکس دارد.
۴) با مجذور دور و قطر مارپیچ، نسبت مستقیم و با مجذور عمق کانال، نسبت عکس دارد.

۷۱- استحکام مذاب یک گرید پلی‌پروپیلن برای فوم شدن مناسب نیست. کدام روش برای استفاده از این گرید در فرایند فوم شدن مناسب است؟

۱) آلیاژسازی با PP با شاخه‌های بلند
۲) آلیاژسازی با PP با ویسکوزیته بالاتر
۳) آلیاژسازی با PP با وزن مولکولی پایین‌تر
۴) استفاده از PP با توزیع وزن مولکولی باریک

۷۲- درصورتی‌که در اکستروژن یک صفحه از جنس HDPE، دمای اکسترودر از دمای ۲۰۰ درجه سانتی‌گراد به دمای ۲۳۰ درجه سانتی‌گراد افزایش یابد، با فرض مدل ایزوترم نیوتنی و در دور ثابت، کدام مورد درست است؟

۱) در دبی ثابت، افت فشار ثابت می‌ماند.
۲) در دبی ثابت، افت فشار در دمای ۲۳۰ درجه سانتی‌گراد کاهش می‌یابد.
۳) در دبی ثابت، افت فشار ابتدا زیاد و سپس کاهش می‌یابد.
۴) در دبی ثابت، افت فشار در دمای ۲۳۰ درجه سانتی‌گراد افزایش می‌یابد.

۷۳- تنش‌های پسماند در یک قطعه قالب‌گیری تزریقی، ناشی از چه عواملی است؟

۱) سرعت تزریق بالا و خنک‌سازی آهسته
۲) زمان خنک‌سازی زیاد و ویسکوزیته بالای مذاب
۳) ویسکوزیته پایین مذاب و سرعت تزریق پایین
۴) خنک‌سازی سریع و تنش‌های ناشی از جریان مذاب در داخل قالب

۷۴- یک قطعه تولیدشده با قالب‌گیری تزریقی کامل نیست (short shot)، چه عواملی ممکن است سبب این مشکل شده باشد؟

۱) ویسکوزیته پایین مذاب و فشار پایین تزریق

۲) فشار پایین تزریق و ضخامت بالای بعضی از قسمت‌ها

۳) ضخامت باریک بعضی قسمت‌ها، فشار پایین تزریق و محبوس شدن هوا در قالب

۴) ضخامت باریک بعضی قسمت‌ها، فشار بالای تزریق و محبوس شدن هوا در قالب

۷۵- در فرایند پوشش‌دهی سیم با قطر $۲\,mm$ و سرعت خطی $۱\frac{m}{s}$، می‌خواهیم ضخامتی در حد $۰/۱۵\,mm$ ایجاد کنیم. برای رسیدن به این منظور، دبی جرمی خروجی باید چند کیلوگرم بر ساعت باشد؟ (دانسیته پلیمر $\rho = ۱\frac{gr}{cm^۳}$)

۱) ۳/۶ ۲) ۷

۳) ۷۰ ۴) ۳۶۰

۷۶- یک اکسترودر تک‌پیچه برای تولید لوله پلی‌اتیلن مورد استفاده قرار می‌گیرد. درصورتی‌که طول ناحیه دای (L) دو برابر و ویسکوزیته مذاب پلیمر نصف شود، ثابت دای (k) چند برابر می‌شود؟ (سایر پارامترهای اکسترودر و دای تغییری نمی‌کنند.)

۱) $\frac{۱}{۲}$ ۲) $\frac{۱}{۴}$

۳) ۱ ۴) ۲

۷۷-

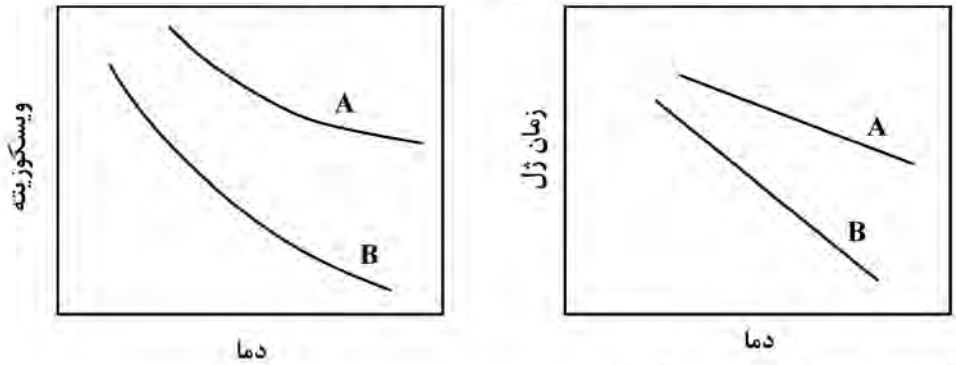

دو شکل زیر، تغییرات ویسکوزیته و زمان ژل‌شدن دو نوع رزین اپوکسی را نشان می‌دهد. کدام‌یک از این دو نوع رزین، برای فرایند کیسه خلأ ـ اتوکلاو مناسب‌تر است و چرا؟

۱) B ـ چون تغییرات زمان ژل آن با دما سریع است.

۲) A ـ چون ویسکوزیته آن بعد از یک محدوده معین دمایی ثابت می‌شود.

۳) A ـ چون ویسکوزیته بالاتری دارد و تغییرات زمان ژل با دما نیز کمتر است.

۴) B ـ چون کاهش ویسکوزیته خوبی با دما دارد و زمان ژل آن نیز کوتاه‌تر است.

۷۸- در مقایسه با مواد مرسوم مانند فلزات و سرامیک‌ها، کدام مورد، جزو امتیازات عمومی پلیمرهای تقویت‌شده با الیاف نیست؟

۱) عایق الکتریکی و عایق حرارتی

۲) مقاومت خوردگی و مقاومت خستگی

۳) نسبت خواص مکانیکی به وزن بالا و خواص قابل تنظیم

۴) مقاومت حرارتی و همگونی خواص در همه جهات

۷۹- برای ساخت یک میله عایق الکتریکی متشکل از مغزی کامپوزیت که روی آن، دیسک‌های سیلکونی قالب‌گیری شده است، کدام نوع از الیاف و روش ساخت مناسب‌تر است؟

۱) الیاف شیشه با فرایند رشته‌پیچی
۲) الیاف شیشه با فرایند پالتروژن
۳) الیاف کولار با فرایند رشته‌پیچی
۴) الیاف کربن با فرایند پالتروژن

۸۰- در کامپوزیت‌های زمینه پلیمری حاوی الیاف بلند کربنی، کدام مورد درخصوص استحکام کشش محوری درست است؟

۱) الیاف با هر درصد حجمی، باعث تقویت ماتریس می‌شود.
۲) الیاف با درصد حجمی بالاتر از ۵۰٪، باعث تقویت ماتریس می‌شود.
۳) الیاف با درصد حجمی بالاتر از حجم بحرانی (V_{crit})، باعث تقویت ماتریس می‌شود.
۴) الیاف با درصد حجمی بالاتر از حجم حداقل (V_{min})، باعث تقویت ماتریس می‌شود.

۸۱- نسبت پواسان (Poisson's Ratio) برای رزین پلی‌استر (V_m) دو برابر الیاف شیشه (V_f) است. درصورتی‌که در کامپوزیت پلی‌استر ـ الیاف شیشه از هشتاد درصد حجمی الیاف بلند شیشه استفاده شود، نسبت پواسان اصلی برای کامپوزیت مورد اشاره، کدام‌یک از موارد زیر خواهد بود؟

۱) $0/8\ V_m$
۲) $0/8\ V_f$
۳) $1/2\ V_m$
۴) $1/2\ V_f$

۸۲- دو علت عمده استحکام بالای الیاف کدام است؟

۱) کاهش نقص به علت افزایش طول و جهت‌گیری مولکولی
۲) جهت‌گیری مولکولی و بالابودن سطح مشترک لیف ـ ماتریس
۳) کاهش نقص به علت کاهش سطح مقطع و جهت‌گیری مولکولی
۴) بالابودن سطح مشترک لیف ـ ماتریس و کاهش نقص به علت کاهش سطح مقطع

۸۳- کدام مورد، درخصوص رزین‌های وینیل‌استر درست است؟

۱) جهت پخت نیاز به فشار بالا دارند ولی در دمای محیط پخت می‌شوند.
۲) رزین‌های وینیل‌استر همانند رزین‌های پلی‌استر غیراشباع فراورش می‌شوند و خواصی شبیه اپوکسی‌ها دارند.
۳) رزین‌های وینیل‌استر همانند اپوکسی‌ها فراورش‌شده و خواصی مشابه پلی‌استرهای غیراشباع اورتو دارند.
۴) واکنش‌های پخت آنها از نوع تراکمی است و هنگام پخت گاز آمونیاک آزاد می‌کنند.

۸۴- کدام‌یک از عوامل زیر تأثیری بر زمان ژل‌شدن رزین در ساخت کامپوزیت ندارد؟

۱) نوع الیاف
۲) حجم رزین
۳) وجود یا عدم وجود پرکننده
۴) مقدار کاتالیزور افزوده‌شده

۸۵- فصل مشترک الیاف ـ پلیمر چگونه بر خواص کامپوزیت‌های تقویت‌شده با الیاف تأثیر می‌گذارد؟

۱) به‌واسطه انتقال بهتر جریان، خواص عایقی کاهش می‌یابد.
۲) به‌واسطه اتصال بهتر دو فاز، مقاومت شیمیایی افزایش می‌یابد.
۳) به‌واسطه برهم‌کنش بهتر دو فاز، سد حرارتی افزایش و خواص حرارتی بهبود می‌یابد.
۴) به‌واسطه برهم‌کنش بهتر دو فاز، انتقال نیرو بهترشده و خواص مکانیکی افزایش می‌یابد.

شیمی فیزیک پلیمرها و خواص فیزیکی و مکانیکی پلیمرها:

۸۶- تابعیت دمایی مشخصه برهم‌کنش اجزای یک محلول پلیمری، به‌صورت $\chi = ۰/۷ - \frac{۱۰۰}{T}$ است. نوع نمودار فازی کدام است و دمای بحرانی محلول، چند کلوین خواهد بود؟

۱) LCST و ۲۲۷
۲) UCST و ۲۲۷
۳) LCST و ۵۰۰
۴) UCST و ۵۰۰

۸۷- اگر نسبت مشخصه یا ضریب سختی زنجیر پلی‌ایزوبوتیلن سر به دم، برابر ۵ باشد، نسبت مشخصه نوع سر به سر این پلیمر کدام است؟ احتمال تسلیم برشی یا مویه‌زائی (Crazing) این دو نوع پلی‌ایزوبوتیلن به‌ترتیب کدام‌اند؟

۱) ۳ ـ تسلیم برشی ـ مویه‌زائی
۲) ۳ ـ مویه‌زائی ـ تسلیم برشی
۳) ۱۰ ـ مویه‌زایی ـ تسلیم برشی
۴) ۱۰ ـ تسلیم برشی ـ مویه‌زائی

۸۸- واکشش بین‌سطحی دو ماده، به‌ترتیب، با کدام مشخصهٔ مخلوط آنها معادل است و با کشش سطحی اجزای (γ) مخلوط، چه رابطه‌ای دارد؟

۱) ΔH و $\left(\sqrt{\gamma_۱} - \sqrt{\gamma_۲}\right)^۲$
۲) ΔH و $(\gamma_۱ - \gamma_۲)^۲$
۳) ΔS و $\left(\sqrt{\gamma_۱} - \sqrt{\gamma_۲}\right)^۲$
۴) ΔS و $(\gamma_۱ - \gamma_۲)^۲$

۸۹- با افزایش حجم ون در والسی یک کوچک‌مولکول، نسبت نفوذپذیری آن از یک شیشه پلیمری به لاستیکی از پلیمر، چگونه تغییر می‌کند؟

۱) در محدوده عدد ۱ باقی می‌ماند.
۲) از یک چندین مرتبه دهدهی کاهش می‌یابد.
۳) از یک چندین مرتبه دهدهی افزایش می‌یابد.
۴) از چندین مرتبه دهدهی کوچک‌تر از یک، به سمت ۱ افزایش می‌یابد.

۹۰- شرط لازم و کافی برای افزایش نظم شعاعی در یک پلیمر چیست؟ دراین‌صورت، ضریب انکسار مضاعف چه تغییری می‌کند؟

۱) توسعه نظم محوری ـ نظم گروه‌های متصل به اسکلت زنجیر، کاهش می‌یابد.
۲) توسعه نظم محوری کافی ـ نظم گروه‌های متصل به اسکلت زنجیر، افزایش می‌یابد.
۳) توسعه نظم محوری کافی ـ نظم گروه‌های متصل به اسکلت زنجیر، کاهش می‌یابد.
۴) توسعه نظم محوری ـ نظم گروه‌های متصل به اسکلت زنجیر، افزایش می‌یابد.

۹۱- در سرمایش مذاب یک پلیمر نیمه‌بلورین، با افزایش نرخ سرد کردن، به‌ترتیب کدام وجه تمایز و به چه دلیلی در منحنی حجم مخصوص برحسب دما رصد می‌شود؟

۱) حجم مخصوص بالاتر ـ کسر حجم آزاد بالاتر
۲) حجم مخصوص بالاتر ـ کسر حجم آزاد پایین‌تر
۳) حجم مخصوص پایین‌تر ـ کسر حجم آزاد پایین‌تر
۴) حجم مخصوص پایین‌تر ـ کسر حجم آزاد بالاتر

۹۲- افزودن یک پلیمر آمورف امتزاج‌پذیر با دمای انتقال شیشه‌ای پایین به یک پلیمر نیمه‌بلورین، به‌ترتیب، چه اثری بر سرعت تبلور و دمای ذوب آن خواهد گذاشت؟

۱) کاهش ـ کاهش
۲) کاهش ـ افزایش
۳) افزایش ـ افزایش
۴) افزایش ـ کاهش

۹۳- لاستیک شبکه‌ای‌شده‌ای در حلال‌های A و B به‌ترتیب ۲۰ و ۹۰ درصد حجمی حلال جذب کرد. اگر مدول لاستیک حاوی حلال A، ۲۰۰۰ کیلوپاسکال باشد، مدول لاستیک حاوی حلال B، چند کیلوپاسکال خواهد بود؟

۱) ۲۵۰ ۲) ۴۴۴ ۳) ۱۰۰۰ ۴) ۳۳۰۰

۹۴- در یک محلول رقیق پلیمری با شرایط تتا، با چهار برابر شدن وزن مولکولی پلیمر، شعاع هیدرودینامیکی آن، چند برابر می‌شود؟

۱) ۲ ۲) ۴ ۳) ۸ ۴) ۱۶

۹۵- اگر در تعیین وزن مولکولی یک پلیمر، از حلال با کیفیت بالاتر استفاده شود، متوسط عددی و متوسط ویسکوزیته وزن مولکولی به‌دست‌آمده به‌ترتیب چگونه تغییر خواهند کرد؟

۱) بدون تغییر ـ بدون تغییر ۲) بدون تغییر ـ افزایش
۳) افزایش ـ افزایش ۴) افزایش ـ بدون تغییر

۹۶- برای اندازه‌گیری دمای انتقال شیشه‌ای (Tg) یک پلیمر، از آزمون دینامیکی ـ مکانیکی (DMA) استفاده شده است. کدام مورد درخصوص شرایط این آزمون، درست است؟

۱) مقدار فرکانس، تأثیری بر دمای Tg ندارد.
۲) انجام آزمون در فرکانس‌های بالا، موجب انتقال Tg به دماهای بالاتر می‌شود.
۳) انجام آزمون در فرکانس‌های پایین، موجب انتقال Tg به دماهای پایین‌تر می‌شود.
۴) در پلیمرهای آمورف، افزایش فرکانس موجب افزایش دمای Tg و در پلیمرهای بلوری، موجب کاهش آن می‌شود.

۹۷- در انجام آزمون آسایش ـ تنش (Stress Relaxation) روی یک پلیمر، مقدار تنش اولیه برابر ۱۰ Pa و زمان آسایش (Relaxation) برابر ۵s است. اگر این ماده کاملاً از مدل ماکسول پیروی کند، مقدار تنش بعد از ۵s از شروع آزمون، در حدود چند پاسکال است؟

۱) ۰/۱ ۲) ۱
۳) ۲ ۴) ۴

۹۸- برای مدل ماکسولی که تحت کرنش‌های سینوسی قرارداد، مقدار تانژانت اتلافی (tgδ) از کدام رابطه به‌دست می‌آید؟ (ω =فرکانس زاویه‌ای و τ = زمان آسایش)

۱) $\omega\tau$ ۲) $(\omega\tau)^2$
۳) $\frac{1}{\omega\tau}$ ۴) $\frac{1}{(\omega\tau)^2}$

۹۹- با افزایش چگالی اتصالات عرضی در یک پلیمر، ناحیه مسطح لاستیکی و اتلاف به‌ترتیب،چه تغییری می‌کند؟

۱) پهن‌تر می‌شود ـ زیاد می‌شود. ۲) کوتاه‌تر می‌شود ـ زیاد می‌شود.
۳) کوتاه‌تر می‌شود ـ کم می‌شود. ۴) پهن‌تر می‌شود ـ کم می‌شود.

۱۰۰- برای تشریح خواص الاستیک یک ماده همسانگرد (Isotropic)، وجود چند مدول لازم است؟

۱) یک
۲) دو
۳) سه
۴) خواص الاستیک یک ماده همسانگرد، مستقل از مدول است.

۱۰۱- کدام مورد درخصوص نسبت پواسون، نادرست است؟

۱) برای مواد لاستیکی، حدود ۰/۵ است.
۲) برای اکثر مواد پلاستیکی، حدود ۰/۴۵ است.
۳) برای مواد همسانگرد (Isotropic)، یک نسبت پواسون تعریف می‌شود.
۴) برای مواد ناهمسانگرد (Non-Isotropic)، بیش از یک نسبت پواسون تعریف می‌شود.

۱۰۲- کدام مورد درخصوص دمای واپیچش حرارتی (HDT) مواد زیر، درست است؟

۱) پلی پروپیلن + ۲۰٪ لاستیک < پلی پروپیلن < پلی پروپیلن + ۲۰٪ تالک < پلی پروپیلن + ۲۰٪ الیاف شیشه

۲) پلی پروپیلن + ۲۰٪ الیاف شیشه < پلی پروپیلن + ۲۰٪ تالک < پلی پروپیلن < پلی پروپیلن + ۲۰٪ لاستیک

۳) پلی پروپیلن < پلی پروپیلن + ۲۰٪ لاستیک < پلی پروپیلن + ۲۰٪ تالک < پلی پروپیلن + ۲۰٪ الیاف شیشه

۴) پلی پروپیلن < پلی پروپیلن + ۲۰٪ لاستیک < پلی پروپیلن + ۲۰٪ الیاف شیشه < پلی پروپیلن + ۲۰٪ تالک

۱۰۳- کدام مورد درخصوص آزمون خستگی (Fatigue)، نادرست است؟

۱) زمان خستگی، به دمای آزمون بستگی دارد.

۲) زمان خستگی، به سطح تنش اعمالی بستگی دارد.

۳) از معادله پاریس، می‌توان سرعت رشد ترک‌ها را حساب کرد.

۴) از منحنی S-N (تنش ـ تعداد دورهای آزمون)، می‌توان سرعت رشد ترک‌ها را حساب کرد.

۱۰۴- کدام مورد درخصوص معادله ناتینگ، نادرست است؟ $\varepsilon = k\sigma^{\beta}t^{n}$

۱) n، k و β، ثوابت وابسته به دما هستند.

۲) مقدار β در این معادله، بزرگ‌تر یا مساوی یک است.

۳) این معادله، برای پیش‌بینی رفتار خطی مواد است.

۴) این معادله می‌تواند رفتار غیرخطی خزش مواد را پیش‌بینی کند.

۱۰۵- کدام مورد درخصوص رفتار خزشی کوپلیمر قطعه‌ای استایرن ـ اتیلن ـ بوتیلن ـ استایرن (SEBS)، درست است؟

۱) تقریباً مشابه با لاستیک‌های با درجه کم اتصالات عرضی است.

۲) تقریباً مشابه با لاستیک‌های با درجه بالای اتصالات عرضی است.

۳) بین رفتار خزشی پلاستیک‌های دارای اتصالات عرضی و لاستیک‌های با درجه کم اتصالات عرضی است.

۴) بین رفتار خزشی لاستیک‌ها با درجه بالای اتصالات عرضی و لاستیک‌های با درجه کم اتصالات عرضی است.

پدیده‌های انتقال (مکانیک سیالات، رئولوژی، انتقال حرارت و انتقال جرم):

۱۰۶-

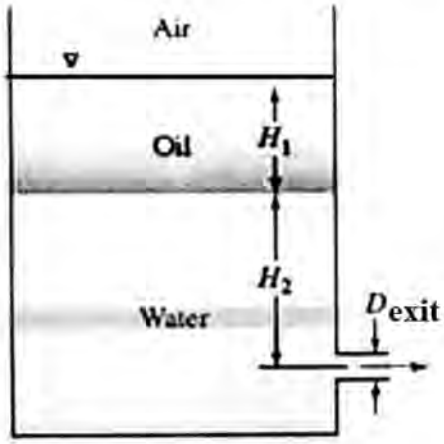

حداکثر دبی خروجی از مخزن شکل زیر، کدام است؟ (ρ_o، چگالی روغن و ρ_w، چگالی آب است.)

۱) $Q = \frac{\pi D_{exit}^{2}}{4}\sqrt{2g\left(\frac{\rho_o}{\rho_w}H_2 + H_1\right)}$

۲) $Q = \frac{\pi D_{exit}^{2}}{4}\sqrt{2g\left(\frac{\rho_o}{\rho_w}H_1 + H_2\right)}$

۳) $Q = \frac{\pi D_{exit}^{2}}{4}\sqrt{2g\left(\frac{\rho_w}{\rho_o}H_2 + H_1\right)}$

۴) $Q = \frac{\pi D_{exit}^{2}}{4}\sqrt{2g\left(\frac{\rho_w}{\rho_o}H_1 + H_2\right)}$

۱۰۷-

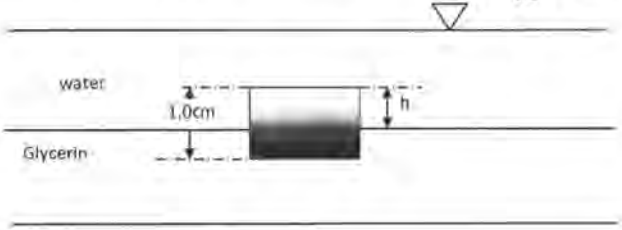

مکعب توپری به دانسیته $\rho = ۱۲۰۰ \frac{kg}{m^۳}$ و حجم $V = ۱ cm^۳$، در فصل مشترک آب و گلیسیرین معلق مانده است. (شکل زیر). دانسیته آب $۱۰۰۰ \frac{kg}{m^۳}$ و دانسیته گلیسیرین $۱۵۰۰ \frac{kg}{m^۳}$ است. فاصله h، چند سانتی‌متر است؟

۱) ۰/۳
۲) ۰/۵
۳) ۰/۶
۴) ۰/۸

۱۰۸-

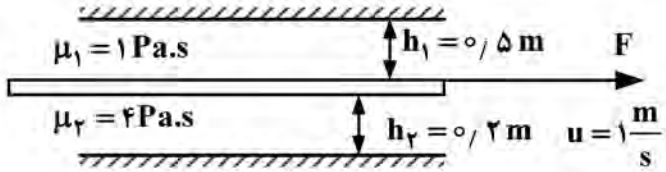

صفحه نازکی به‌طول ۱ متر و عرض ۰/۵ متر، بین دو دیوارهٔ ثابت، مطابق شکل زیر قرارگرفته است. سیالی که در بالای صفحه قرارگرفته است، دارای ویسکوزیته $\mu_۱$ و سیال پایینی دارای ویسکوزیته برابر $\mu_۲$ است. اگر ویسکوزیته سیالات ۱ و ۲ به‌ترتیب ۱ و ۴ پاسکال بر ثانیه باشد، برای این‌که صفحه با سرعت ثابت $۱ \frac{m}{s}$ حرکت نماید، چه نیرویی لازم خواهد بود؟

۱) ۲۲ N
۲) ۲۰ N
۳) ۱۱ N
۴) ۱۰ N

۱۰۹- استوانه‌ای با سرِ باز به شعاع R و ارتفاع H تا ارتفاع $H_۱$، از آب پر شده است. ظرف را با سرعت زاویه‌ای Ω می‌چرخانیم، به‌طوری‌که آب از ظرف بیرون نریزد (g، شتاب گرانش است). این سرعت زاویه‌ای، کدام است؟

۱) $\sqrt{g(H-H_۱)/R}$
۲) $\frac{۲}{R}\sqrt{g(H-H_۱)}$
۳) $\frac{۴}{R}\sqrt{g(H-H_۱)}$
۴) $\frac{۱}{R}\sqrt{g(H-H_۱)}$

۱۱۰- یک سیال پارولا با $n = ۰/۵$ تحت شرایط ΔP یکسان، با یک سیال نیوتنی در یک لوله به قطر d جریان دارد. کدام مورد، درست است؟

۱) دبی سیال نیوتنی، بیشتر است.
۲) دبی هر دو سیال، یکسان است.
۳) دبی سیال پارولا با $n = ۰/۵$، بیشتر از سیال نیوتنی است.
۴) بسته به میزان k، دبی سیال پارولا ممکن است بیشتر یا کمتر باشد.

۱۱۱- برای مقایسه میزان اختلاط همزن‌های توربینی، کدام معیار مناسب‌تر است؟

۱) دور همزن (RPM)
۲) قطر پَره (DA)
۳) سرعت خطی لبه پَره (U_T)
۴) قابل مقایسه نیست.

۱۱۲-

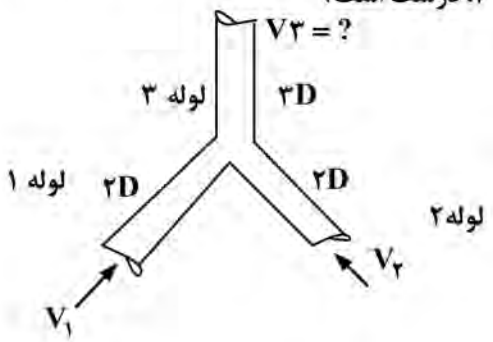

در شکل زیر، اگر آب با سرعت متوسط V_1 و V_2 وارد لوله‌های ۱ و ۲ شود و سپس از لوله ۳ خارج شود، با فرض جریان دائم، کدام مورد درخصوص سرعت متوسط در خروجی لوله ۳، درست است؟

۱) $V_3 = \frac{1}{9}(V_1 + 4V_2)$

۲) $V_3 = \frac{1}{3}(V_1 + 4V_2)$

۳) $V_3 = \frac{1}{9}(V_1 + V_2)$

۴) $V_3 = \frac{1}{3}(V_1 + V_2)$

۱۱۳- حداقل میزان تنش برشی را که می‌توان با استفاده از یک رئومتر مخلوط و صفحه با قطر ۱۰cm اندازه‌گیری کرد، به شرط آنکه گشتاور آن ۰/۰۰۶۲۸ نیوتن‌متر باشد، چند پاسکال است؟

۱) ۱۸

۲) ۲۴

۳) ۳۶

۴) ۴۸

۱۱۴- یک سیال تراکم‌ناپذیر که از مدل توانی (Power-Law) پیروی می‌کند، در میدان جریانی با گرادیان سرعت زیر جریان دارد. درصورتی‌که ویسکوزیته این سیال از رابطه $\eta = 10 \times \dot{\gamma}^{-0/5}$ (Pa.s) تبعیت کند، مؤلفه تنش برشی T_{12} برای آن، چند پاسکال خواهد بود؟

$$\nabla u = \begin{bmatrix} 2 & 0 & 2 \\ 1 & 0 & 1 \\ 0 & 1 & -2 \end{bmatrix}$$

۱) ۱۰

۲) $\sqrt{10}$

۳) $10\sqrt{5}$

۴) $2\sqrt{5}$

۱۱۵- اطلاعات کلیدی برای انتخاب یک رزین ترموست برای فرایندهای ساخت از نقطه‌نظر رئولوژیکی، کدام‌اند؟

۱) ویسکوزیته اولیه ـ حداقل ویسکوزیته ـ نقطه ژل شدن ـ سرعت گرمایش بهینه

۲) ویسکوزیته اولیه ـ حداکثر ویسکوزیته ـ نقطه نرم شدن ـ سرعت گرمایش

۳) ویسکوزیته اولیه ـ حداقل ویسکوزیته ـ نقطه نرم شدن ـ سرعت گرمایش بهینه

۴) ویسکوزیته ثانویه ـ حداقل ویسکوزیته ـ نقطه ژل شدن ـ سرعت گرمایش

۱۱۶- سرعت متوسط برای یک سیال ضخیم شونده (Shear thickening) که در داخل یک لوله به شعاع R و تحت اختلاف فشار ΔP حرکت می‌کند، در حالت حدی $n \to \infty$، با کدام مورد برابر است؟

۱) R

۲) $\frac{R}{3}$

۳) $\frac{R}{4}$

۴) $\frac{\pi R^3}{3}$

۱۱۷- فرم کلی تنسورتنش کل (total stress tensor) در میدان جریان برشی ساده برای یک سیال دلخواه، کدام است؟

۱) $\begin{bmatrix} \tau_{11}+p & \tau_{12} & 0 \\ \tau_{21} & \tau_{22}+p & 0 \\ 0 & 0 & \tau_{33}+p \end{bmatrix}$

۲) $\begin{bmatrix} 0 & \tau_{12} & \tau_{13} \\ \tau_{21} & 0 & \tau_{23} \\ \tau_{31} & \tau_{32} & 0 \end{bmatrix}$

۳) $\begin{bmatrix} 0 & \tau_{12} & 0 \\ \tau_{21} & 0 & 0 \\ 0 & 0 & 0 \end{bmatrix}$

۴) $\begin{bmatrix} p & \tau_{12} & 0 \\ \tau_{21} & p & 0 \\ 0 & 0 & p \end{bmatrix}$

۱۱۸- اندازه تنسور تنش $\underline{\underline{\tau}} = \begin{bmatrix} \tau & \tau & 0 \\ \tau & \tau & 0 \\ 0 & 0 & 0 \end{bmatrix}$ کدام است؟

۱) $\frac{\tau}{2}$

۲) $\frac{\tau}{4}$

۳) $\tau\sqrt{2}$

۴) $\tau\sqrt{3}$

۱۱۹- کدام مورد، تعریف ضریب صدور یک سطح است؟

۱) نسبت تشعشع صادرشده از سطح در هر دمایی، به تشعشع صادرشده در یک دمای خاص توسط جسم سیاه است.

۲) نسبت تشعشع صادرشده توسط یک جسم سیاه، به تشعشع صادرشده از سطح در یک دمای یکسان است.

۳) نسبت تشعشع صادرشده از سطح، به تشعشع صادرشده توسط یک جسم سیاه در یک دمای یکسان است.

۴) نسبت تشعشع صادرشده از سطح، به میزان قابلیت انعکاس تشعشع همان سطح در یک دمای یکسان است.

۱۲۰- در یک شیشه دوجداره، با افزایش فاصله دو شیشه از یکدیگر، انتقال حرارت اتلافی چه تغییری می‌کند؟

۱) همواره کاهش می‌یابد.

۲) همواره افزایش می‌یابد.

۳) ابتدا کاهش و سپس افزایش می‌یابد.

۴) ابتدا افزایش و سپس کاهش می‌یابد.

۱۲۱- در یک مبدل حرارتی با جریان متقابل، جریان گرم با دمای ۹۰ درجه سانتی‌گراد وارد و با دمای ۵۰ درجه سانتی‌گراد خارج می‌شود. دمای ورودی جریان سرد ۲۰ درجه سانتی‌گراد و اختلاف دما بین دو جریان در همه طول مبدّل یکسان است. دمای خروجی جریان سرد، چند درجه سانتی‌گراد است؟

۱) ۲۰

۲) ۴۰

۳) ۵۰

۴) ۶۰

۱۲۲- عامل انتقال گرما بین دو نقطه از یک صفحه پلیمری با دماهای متفاوت چیست؟

۱) برخورد مولکول‌ها

۲) ارتعاشات مولکولی

۳) حرکت الکترون‌ها

۴) برخورد مولکول‌ها و حرکت الکترون‌ها

۱۲۳- برای یک سیال عبوری از یک لوله، گرمایش دیواره لوله باعث چه تغییری در توزیع سرعت سیال در داخل لوله می‌شود؟

۱) تغییری در توزیع سرعت سیال ایجاد نمی‌شود.

۲) پهن شدن توزیع سرعت سیال در داخل لوله

۳) باریک شدن توزیع سرعت سیال در داخل لوله

۴) تغییرات توزیع سرعت، بستگی به نوع سیال (مایع یا گاز) دارد.

۱۲۴- اگر U_c، ضریب انتقال حرارت کلی مبّدل تمیز و U_f، ضریب انتقال حرارت کلی مبّدل آلوده و کثیف باشد، مقاومت حرارتی آلودگی با کدام‌یک از موارد زیر، برابر است؟

۱) $U_c - U_f$

۲) $U_f - U_c$

۳) $\frac{1}{U_f} - \frac{1}{U_c}$

۴) $\frac{1}{U_c} - \frac{1}{U_f}$

۱۲۵- در یک قسمت خاص از یک برج جداره‌مرطوب که کسر مولی جزء نفوذکننده در فاز گاز و مایع به‌ترتیب $y_A = 0/7$ و $x_A = 0/1$ است، مقدار شار انتقال جرم (N_A)، کدام است؟

($\frac{k_y}{k_x} = 1$ و رابطه تعادلی $y = 3x$ برقرار است.)

۱) $N_A = 0/1 k_x$

۲) $N_A = 0/2 k_y$

۳) $N_A = 0/5 k_x$

۴) $N_A = 0/6 k_y$

۱۲۶-

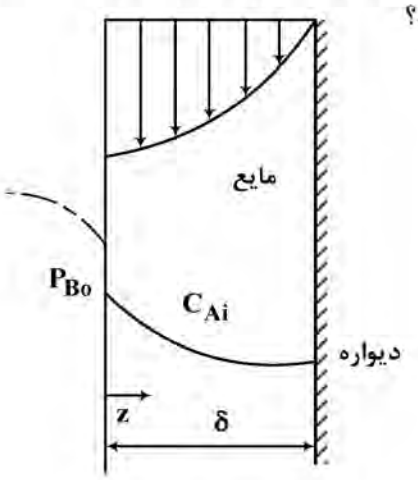

فیلم نازک مایع از روی دیواره عمودی، درحالِ ریزش است. ضخامت فیلم را δ درنظر بگیرید. فیلم درحالِ ریزش، بخار یک ماده سّمی (A) را در هوا جذب کرده و طی یک واکنش درجه اول از بین می‌برد. سرعت مایع در فصل مشترک V_0 است. شرایط اولیه و مرزی مسئله کدام‌اند؟

۱) at $t = 0$ $C_A = C_{Ai}$
at $z = 0$ $\frac{dC_A}{dz}\Big|_{z=0} = 0$
at $z = \delta$ $C_A = 0$

۲) at $t = 0$ $\frac{dC_A}{dt} = 0$
at $z = 0$ $C_A = 0$
at $z = \delta$ $C_A = C_{Ai}$

۳) at $t = 0$ $C_A = 0$
at $z = 0$ $C_A = C_{Ai}$
at $z = \delta$ $C_A = 0$

۴) at $t = 0$ $C_A = 0$
at $z = \delta$ $\frac{dC_A}{dz}\Big|_{z=\delta} = 0$
at $z = 0$ $C_A = C_{Ai}$

۱۲۷- انتقال حرارت از یک استوانه به سیال مایع، به شکل زیر ارائه شده است. معادله ضریب انتقال جرم از همین استوانه عبارت است از:

$$Nu = (0/5\, Re^{\frac{1}{2}} + 0/000141\, Re)\, Pr^{\frac{1}{3}}$$

۱) $Sh = 0/5\, Re^{\frac{1}{2}}\, Sc^{\frac{1}{3}}$

۲) $Sh = 0/000141\, Re\, Sc^{\frac{1}{3}}$

۳) $Sh = (0/5\, Re + 0/000141)\, Sc^{\frac{1}{3}}$

۴) $Sh = (0/5\, Re^{\frac{1}{2}} + 0/000141\, Re)\, Sc^{\frac{1}{3}}$

۱۲۸-

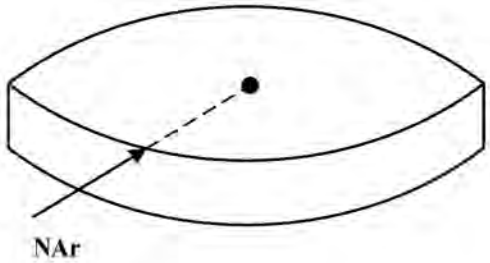

اکسیژن به‌صورت شعاعی، از دیواره یک دیسک استوانه‌ای به شعاع R به داخل نفوذ کرده و طی یک واکنش درجه صفر، مصرف می‌شود. معادله دیفرانسیل تغییرات غلظت اکسیژن در مسیر نفوذ، کدام است؟

۱) $\frac{D_A}{r^2} \cdot \frac{d}{dr}(r^2 \frac{dC_A}{dr}) - k = 0$

۲) $\frac{D_A}{r} \cdot \frac{d}{dr}(r \frac{dC_A}{dr}) - k = 0$

۳) $\frac{D}{r} \cdot \frac{d}{dr}(r^2 \frac{dC_A}{dr}) - kC_A = 0$

۴) $\frac{D_A}{r^2} \cdot \frac{d}{dr}(r \frac{dC_A}{dr}) - k\, C_A = 0$

۱۲۹- ضریب نفوذ آرسین در متان در $25^\circ C$ و $5\, atm$ معلوم است. اگر فشار به $0/5\, atm$ کاهش پیدا کند، ضریب نفوذ چند برابر تغییر می‌کند؟ $(\frac{D_2}{D_1})$

۱) $\frac{1}{7}$

۲) $\frac{1}{10}$

۳) ۵

۴) ۱۰

۱۳۰-

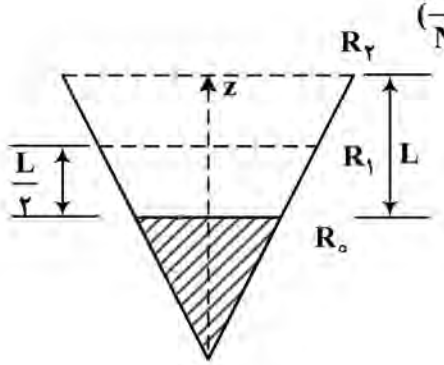

آب از درون ظرف مخروطی تبخیر می‌شود. سطح آب درون ظرف ثابت است و مایع تبخیرشده تأمین می‌شود. شار انتقال در میان مسیر، چه نسبتی با شار خروجی دارد؟ $(\frac{N_{A\frac{L}{2}}}{N_{AL}})$

(شرایط، پایدار و بدون واکنش شیمیایی است.)

۱) $\frac{R_1^2}{R_2}$

۲) $\frac{R_2}{R_1^2}$

۳) $(\frac{R_2}{R_1})^2$

۴) $\frac{R_1}{R_2}$

ابزار دقیق و کنترل فرایندهای پلیمری:

۱۳۱-

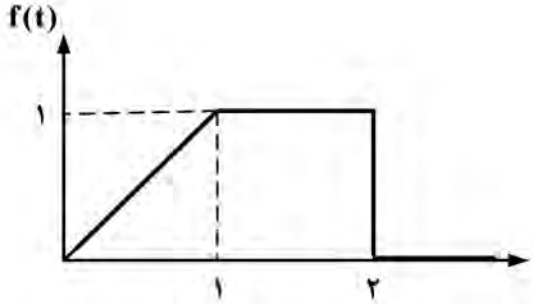

لاپلاس تابع نشان‌داده‌شده در شکل زیر، کدام است؟

۱) $F(s)=\frac{1}{s^2}-\frac{e^{-s}}{s^2}-\frac{e^{-2s}}{s^2}$

۲) $F(s)=\frac{1}{s^2}-\frac{e^{-s}}{s^2}-\frac{e^{-2s}}{s}$

۳) $F(s)=\frac{1}{s^2}-\frac{e^{-s}}{s^2}+\frac{e^{-s}}{s}-\frac{e^{-2s}}{s}$

۴) $F(s)=\frac{1}{s^2}-\frac{e^{-s}}{s^2}+\frac{1}{s}-\frac{e^{-2s}}{s}$

۱۳۲- در طراحی سیستم کنترل دمای راکتوری که در آن، واکنش پلیمریزاسیون وینیل استات (نقطه جوش وینیل استات، $71^\circ C$ است) به روش تعلیقی و در دمای $65^\circ C$ انجام می‌گیرد، با توجه به آنکه این واکنش به شدت گرمازا می‌باشد، کدام پارامتر زیر، در تعیین پارامترهای کنترلر و برای پایدار نگهداشتن شرایط واکنش، از اهمیت بیشتری برخوردار است؟

۱) زمان پاسخ (Response time)

۲) نسبت میرائی (Decay Ratio)

۳) زمان خیزش (Rise time)

۴) حداکثر انحراف (Overshoot)

۱۳۳- در سیستم حلقه باز $\xrightarrow{x(t)=u(t)}\boxed{G(s)}\xrightarrow{t-2+2e^{-0/5t}}$، اگر $x(t)$ به $2\delta(t)$ تغییر کند، پاسخ کدام مورد است؟

۱) $e^{-0/5t}$

۲) $2e^{-0/5t}$

۳) $1-e^{-0/5t}$

۴) $2\left(1-e^{-0/5t}\right)$

۱۳۴- بهره (gain) سیستمی با تابع تبدیل $G(s)=\frac{2s+4}{s+2}$، کدام است؟

۱) ۲

۲) $s+2$

۳) ۴

۴) $2s+4$

۱۳۵- مقدار ماندگار (در زمان بی‌نهایت) سیستم زیر، به ازای ورودی رمپ با شیب یک، کدام است؟

$$\frac{Y(s)}{X(s)}=\frac{s(s+1)}{s^2+4s+1}$$

۱) $\frac{1}{4}$

۲) $\frac{1}{2}$

۳) ۱

۴) $+\infty$

۱۳۶-

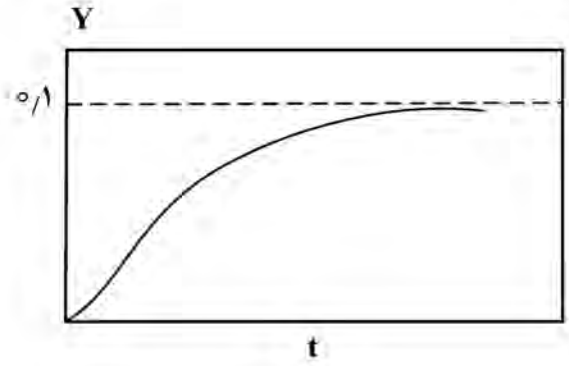

شکل زیر، پاسخ پله واحد کدام مورد نمی‌تواند باشد؟

۱) $\frac{k}{s^2+2s+1}$

۲) $\frac{k}{s^2+2s+2}$

۳) $\frac{k}{s^2+3s+1}$

۴) $\frac{k(s+1)}{s^2+3s+1}$

۱۳۷- پریود نهایی نوسانات برای سیستمی با تابع تبدیل $\frac{2e^{-s}}{s+1}$، کدام است؟

۱) ۳/۱ ۲) ۲/۱ ۳) ۱/۸ ۴) ۱/۲

۱۳۸-

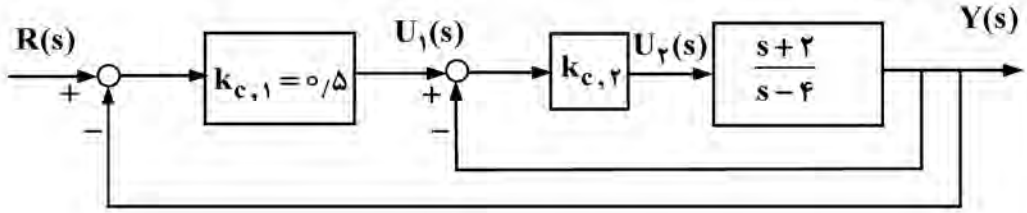

پیکربندی کنترل آبشاری نشان‌داده‌شده در شکل زیر را درنظر بگیرید. این سیستم، زمانی پایدار خواهد بود که مقدار $K_{C,2}$ بیشتر از کدام باشد؟

۱) $\frac{3}{4}$

۲) $\frac{5}{4}$

۳) $\frac{4}{3}$

۴) $\frac{3}{2}$

۱۳۹- تابع حلقه باز یک سیستم، به‌صورت زیر است. زاویه خروج از قطب $(-1,+1)$ در نمودار مکان ریشه‌های این سیستم، کدام است؟

$$G_{op}(s)=\frac{k(s+2)}{s^2+2s+2}$$

۱) $\frac{7\pi}{4}$

۲) $\frac{5\pi}{4}$

۳) $\frac{3\pi}{4}$

۴) $\frac{\pi}{4}$

۱۴۰- تابع حلقه باز یک سیستم، به‌صورت زیر است. کدام مورد درخصوص نقطه $(-3,+1)$ در صفحه (Re, Im)، درست است؟

$$C_{op}(s)=\frac{k(s+2)}{s^2+2s+2}$$

۱) نقطه‌ای از مکان ریشه‌ها نیست.

۲) نقطه‌ای از مکان ریشه‌ها است و k متناظر با آن، برابر است با ۴.

۳) نقطه‌ای از مکان ریشه‌ها است و k متناظر با آن، برابر است با $\frac{1}{4}$.

۴) نقطه‌ای از مکان ریشه‌ها است و k متناظر با آن برابر است با ۲.

۱۴۱-

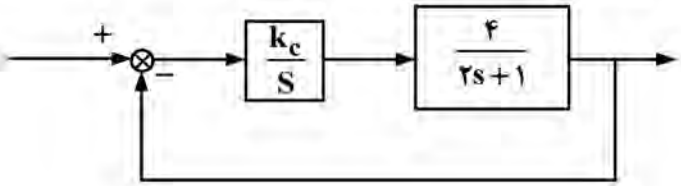

در سیستم کنترلی زیر، مقدار ضریب میرائی حلقه بسته، کدام مورد است؟

۱) $\frac{۱}{۲k_c}$

۲) $\frac{۱}{۴k_c}$

۳) $\frac{۱}{۲\sqrt{k_c}}$

۴) $\frac{۱}{۴\sqrt{۲k_c}}$

۱۴۲-

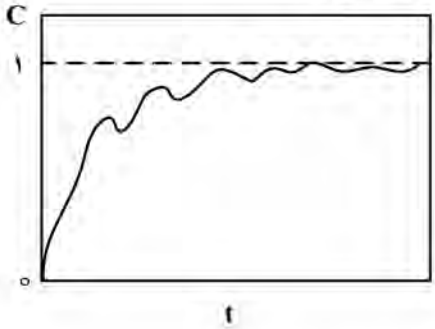

پاسخ پله واحد عملکرد تعقیب‌کننده یک سیستم کنترلی، در شکل نشان داده شده است. تابع تبدیل کنترل‌گر $Gc = k_c(۱+\frac{۱}{\tau_I S})$ است. انتخاب کدام مورد، برای کاهش نویز پیشنهاد می‌شود؟

۱) افزایش بهره کنترلر

۲) حذف عمل انتگرالی

۳) افزایش ثابت زمانی انتگرالی

۴) افزودن عمل مشتقی به کنترل‌گر

۱۴۳-

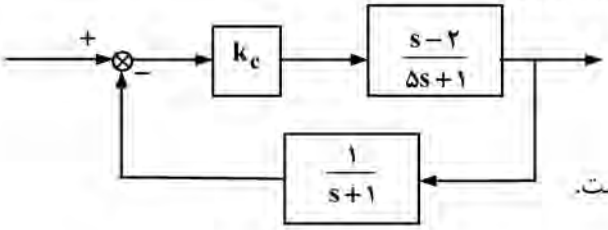

کدام مورد درخصوص پایداری سیستم کنترلی زیر، درست است؟

۱) به ازای kc کم، پایدار است.

۲) به ازای kc بزرگ، پایدار است.

۳) صفر در صفحه سمت راست دارد و ناپایدار است.

۴) قطب‌ها در صفحه سمت چپ است و همواره پایدار است.

۱۴۴- کدام مورد، نقطه شکست (break away Point) برای سیستمی با $G_{op} = \frac{۲kc}{(s+۱)(s+۲)(s+۳)}$ می‌تواند باشد؟

۱) $-۰/۴$

۲) $-۱/۴$

۳) $-۲/۴$

۴) $-۳/۴$

۱۴۵-

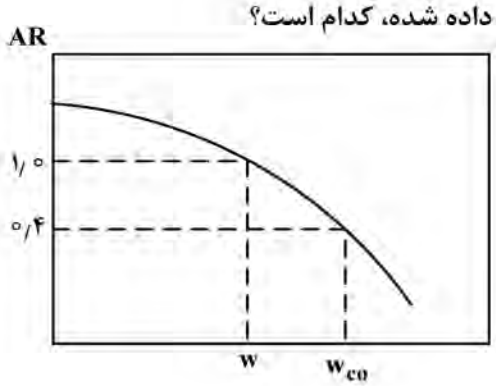

حاشیه بهره سیستمی که نسبت دامنه‌های آن در شکل نشان داده شده، کدام است؟

۱) ۰/۴

۲) ۰/۶

۳) ۱/۶۷

۴) ۲/۵

مهندسی واکنش‌های شیمیایی:

۱۴۶- در یک راکتور جریان بازگشتی (Recycle)، مقدار نسبت جریان بازگشتی (R) در چه محدوده‌ای از اعداد است؟

۱) $0 < R < +\infty$
۲) $1 < R < +\infty$
۳) $-1 < R < 1$
۴) $-\infty < R < +\infty$

۱۴۷- واکنش مقدماتی $2A \rightarrow R$، در یک سامانه راکتوری متشکل از یک راکتور پلاگ ۵۰ لیتری (PFR) و دو راکتور هم‌زده ۲۵ لیتری (CSTR ۱) و ۵۰ لیتری (CSTR ۲)انجام می‌شود. چیدمان مناسب برای دستیابی به بالاترین درصد تبدیل، کدام است؟

۱) $CSTR1 \rightarrow CSTR2 \rightarrow PFR$
۲) $CSTR2 \rightarrow CSTR1 \rightarrow PFR$
۳) $PFR \rightarrow CSTR2 \rightarrow CSTR1$
۴) $PFR \rightarrow CSTR1 \rightarrow CSTR2$

۱۴۸- کدام‌یک از موازنه‌های استوکیومتری زیر، برای واکنش ترکیبی $\begin{matrix} A + B \rightarrow R \\ R + B \rightarrow S \end{matrix}$ و با فرض استفاده از خوراک خالص، درست نیست؟

۱) $C_{B0} = C_B + 2C_R + C_S$
۲) $C_{B0} = C_B + C_R + 2C_S$
۳) $C_{A0} = C_A + C_R + C_S$
۴) ۱ و ۲

۱۴۹- مطابق تئوری برخوردی، تابعیت دمایی سرعت واکنش، کدام است؟

۱) $T \exp(-\frac{Ea}{RT})$
۲) $T^{\frac{1}{2}} \exp(-\frac{Ea}{RT})$
۳) $T^{\frac{3}{2}} \exp(-\frac{Ea}{RT})$
۴) $T^{\frac{3}{2}} \exp(\frac{Ea}{RT})$

۱۵۰-

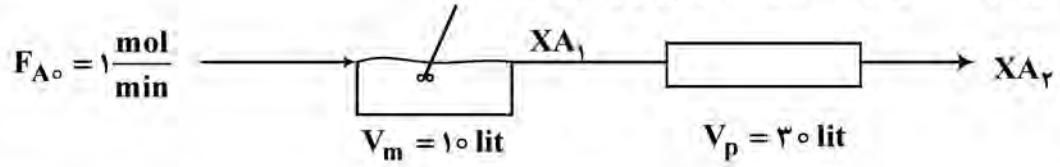

واکنش فاز مایع $A \rightarrow 2R$، با سینتیک درجه صفر و ثابت سرعت $0/02 \frac{mol}{lit.min}$ در چیدمان راکتوری زیر، انجام می‌شود. مقدار درصد تبدیل خروجی از راکتور دوم، کدام است؟

۱) ۴۰
۲) ۶۰
۳) ۸۰
۴) ۱۰۰

۱۵۱- واکنش موازی زیر با معادلات سرعت داده‌شده زیر را درنظر بگیرید. درصورتی‌که محصول D مطلوب باشد، کدام‌یک از راکتورهای زیر، در یک درصد تبدیل معین، منجر به محصول مطلوب بیشتری می‌شود؟

$A \rightarrow D \quad r_D = 0/1 C_A^2$

$A \rightarrow U \quad r_u = 0/6 C_A$

۱) CSTR
۲) PFR
۳) Recycle
۴) با توجه به سینتیک واکنش، عملکرد همه راکتورها یکسان است.

۱۵۲-

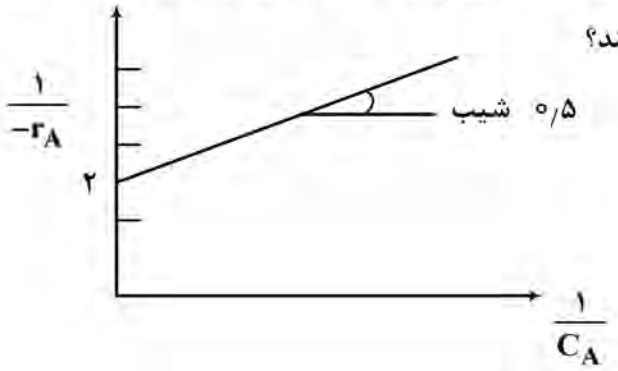

واکنش $A \rightarrow R$ با معادله $-r_A = \frac{k_1 C_A}{1+k_2 C_A}$، در یک راکتور ناپیوسته انجام می‌شود. با توجه به نمودار زیر، مقادیر عددی k_1 و k_2، به‌ترتیب، کدام هستند؟

۱) ۲ و ۲
۲) ۲ و ۴
۳) ۴ و ۰/۵
۴) ۴ و ۴

۱۵۳-

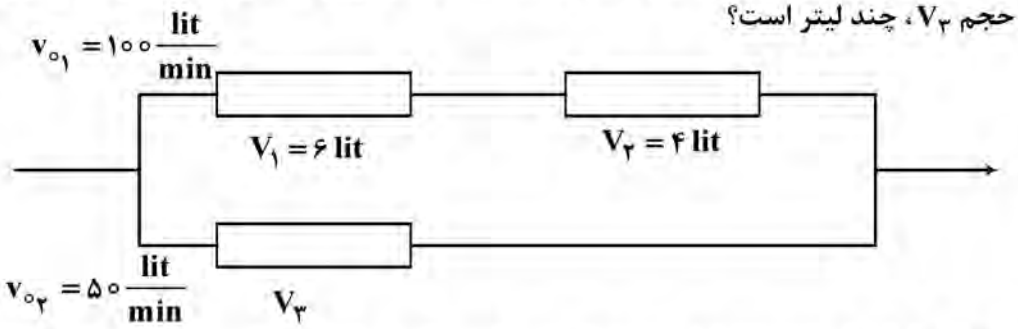

در سامانه راکتوری زیر، دبی جریان به‌گونه‌ای تقسیم شده است که بهترین عملکرد از نظر درصد تبدیل، حاصل شود. حجم V_3، چند لیتر است؟

۱) ۲۰
۲) ۸
۳) ۵
۴) ۲

۱۵۴- واکنش سری $A \rightarrow R \rightarrow S$، از درجه اول بوده و ثابت سرعت k_1 و k_2 با یکدیگر مساوی هستند. کدام مورد درخصوص غلظت R، درست است؟

۱) مقدار R، همواره صفر است.
۲) مقدار R، از یک کمینه عبور می‌کند.
۳) مقدار R، از یک بیشینه عبور می‌کند.
۴) حداکثر مقدار R، در لحظه شروع واکنش است.

۱۵۵-

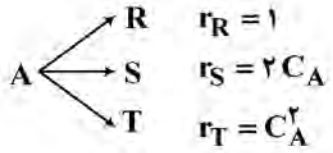

واکنش موازی زیر، در یک راکتور همزده (CSTR) انجام می‌شود. چنانچه غلظت خروجی A از راکتور معادل $4 (\frac{mol}{lit})$ باشد، راندمان واکنش $\varphi(\frac{R}{A})$ چقدر است؟

۱) ۰/۲
۲) ۰/۴
۳) ۰/۰۲
۴) ۰/۰۴

۱۵۶- واکنش $A \underset{k_b = 3\ min^{-1}}{\overset{k_f = 2\ min^{-1}}{\rightleftarrows}} R$، در یک راکتور ناپیوسته انجام می‌شود. حداکثر مقدار تبدیل قابل دستیابی، چقدر است؟

۱) ۰/۴
۲) ۰/۵
۳) ۰/۶
۴) ۰/۸

۱۵۷- داده‌های تجربی زیر، برای واکنش $2A \rightarrow R$ گزارش شده است. معادله سرعت واکنش، کدام است؟

$C_A (\frac{mol}{lit})$	۱۰	۵	۲/۵
t (min)	۰	۲۰	۴۰

۱) $-r_A = k$
۲) $-r_A = k C_A^2$
۳) $-r_A = k C_A$
۴) $-r_A = 2k C_A^2$

۱۵۸- واکنش گازی $A \rightarrow R \rightarrow S$، در یک راکتور ناپیوسته انجام می‌شود. کدام پارامتر زیر، بر مقدار $\frac{C_{R\,max}}{C_{A0}}$ مؤثر است؟

۱) دما
۲) سرعت همزن
۳) غلظت اولیه A
۴) فشار کل راکتور

۱۵۹- چنانچه سرعت یک واکنش در غلظت $C_A = ۲\frac{mol}{lit}$، معادل $-r_A = ۷\frac{mol}{lit.\,min}$ باشد، سرعت واکنش در غلظت $C_A = ۱\frac{mol}{lit}$، چقدر است؟

۱) ۳/۵
۲) ۷
۳) ۱۴
۴) با توجه به کمبود اطلاعات مسئله، نمی‌توان سرعت واکنش را تعیین کرد.

۱۶۰- واکنش $A + ۲B \rightarrow R + S$، با معادله سرعت $-r_A = ۰/۵\, C_A C_B$ و با غلظت‌های اولیه $C_{A0} = ۰/۸$ و $C_{B0} = ۱/۶$، در یک راکتور ناپیوسته انجام می‌شود. زمان لازم برای دستیابی به $X_A = ٪۵۰$، کدام است؟

۱) ۲
۲) ۲/۵
۳) ۴
۴) ۰/۴

فیزیک رنگ و مبانی ظاهر اشیا:

۱۶۱- در هنگام ورود عمودی نور از یک محیط به محیط دیگر، کدام‌مورد درخصوص میزان انعکاس سطحی درست است؟

۱) وابسته به زاویه نور ورودی است.
۲) وابسته به ضریب شکست محیط دوم است.
۳) همواره برابر با ۴ درصد پرتو ورودی است.
۴) وابسته به ضریب شکست هر دو محیط است.

۱۶۲- درصورتی‌که یک نمونه خاکستری بر روی یک زمینه قرمز درخشان مشاهده شود، چه ته‌رنگی خواهد داشت؟

۱) سبز
۲) سبز متمایل به آبی
۳) زرد متمایل به سبز
۴) قرمز متمایل به زرد

۱۶۳- منحنی $V\lambda$ در شرایط دید فوتوپیک و منحنی $V'\lambda$ در شرایط دید اسکاتوپیک به‌دست آمده‌اند. کدام مورد درخصوص این عبارت درست است؟

۱) $V\lambda$ مربوط به حساسیت مخروط‌ها و $V'\lambda$ مربوط به حساسیت میله‌ها است.
۲) $V\lambda$ مربوط به حساسیت مخروط‌های نوع L و $V'\lambda$ مربوط به حساسیت میله‌ها است.
۳) $V\lambda$ مربوط به حساسیت مخروط‌ها و $V'\lambda$ مربوط به حساسیت مخروط ها و میله‌ها است.
۴) $V\lambda$ مربوط به متوسط حساسیت مخروط‌های نوع L و M و $V'\lambda$ مربوط به حساسیت میله‌ها است.

۱۶۴- رنگ همانندی کدام دسته از رنگ‌ها، مشکل‌تر است؟

۱) نمونه‌های نزدیک به محور آکروماتیک، به‌دلیل امکان تفاوت زیاد زاویه فام
۲) نمونه‌های با خلوص بالا، به‌دلیل حساسیت بصری زیاد به رنگ‌های اشباع
۳) نمونه‌های با فام سبز، به‌دلیل حساسیت زیاد چشم به این ناحیه از طیف
۴) نمونه‌های آبی، به‌دلیل کم بودن تعداد مخروط‌های آبی در شبکیه چشم

۱۶۵- مطابق قانون انتشار نور رایلی، نسبت نور انتشاریافته به نور برخوردی (I_s/I_0)، چه ارتباطی با طول موج نور دارد؟

۱) با طول موج، رابطه عکس دارد.
۲) وابسته به طول موج نیست.
۳) با توان چهارم طول موج، رابطه عکس دارد.
۴) با توان دوم طول موج، رابطه عکس دارد.

۱۶۶-

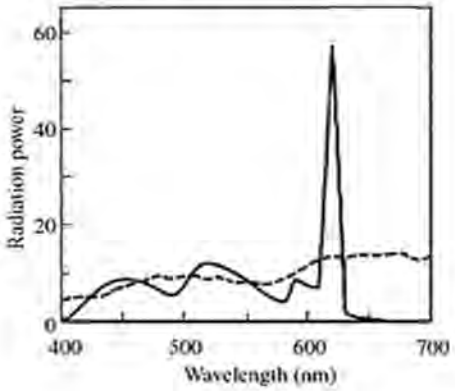

توزیع انرژی طیفی دو منبع نوری، به‌صورت شکل داده‌شده است. کدام مورد توصیف درستی از این دو منبع نوری است؟

۱) این دو منبع می‌توانند CRI برابر و دمای رنگ متفاوت داشته باشند.
۲) به احتمال زیاد جفت متامار بوده و دارای دمای رنگ یکسان هستند.
۳) رنگ‌ها تحت منبع نوری با منحنی نقطه‌چین، دارای خلوص بالاتر خواهند بود.
۴) منبع نقطه‌چین، سفید و منبع دیگر دارای ته‌رنگ قرمز زیاد است و بنابراین نمی‌توانند متامار باشند.

۱۶۷- در رنگ همانندی اسپکتروفتومتری نظریه دوثابتی کیوبلکا ـ مانک، تعداد معادلات برابر کدام مورد است؟

۱) تعداد اولیه‌ها
۲) دو برابر تعداد اولیه‌ها
۳) تعداد طول موج‌ها
۴) تعداد نمونه‌های شاهد تهیه‌شده از اختلاط هر اولیه با سفید

۱۶۸- مختصات رنگی دو نمونه با مقادیر روشنایی و خلوص کاملاً یکسان در فضا رنگ CIEa*b*، به‌نحوی است که بر روی خط گذرنده از مبدأ قرار دارند. کدام مورد درخصوص این دو نمونه درست است؟

۱) دارای فام یکسان هستند.
۲) دارای فام مکمل هم هستند.
۳) دارای ۹۰ درجه اختلاف در زاویه فام می‌باشند.
۴) تنها می‌توانند خاکستری دارای ته‌رنگ مکمل باشند.

۱۶۹- کدام مورد درخصوص مواد رنگزای فلورسنت، درست است؟

۱) رابطه کیوبلکامانک، پیش‌بینی درست از رفتار نوری مواد فلورسنت ندارد.
۲) تمامی مواد رنگزای فلورسنت، قسمت فرابنفش طیف را جذب کرده و در طول موج‌های کوتاه مرئی نشر می‌دهند.
۳) اسپکتروفتومتر با تابش مونوکروماتیک و دریافت پلی‌کروماتیک، انعکاس کل مواد فلورسنت را اندازه‌گیری می‌کند.
۴) به‌دلیل کالیبراسیون با سفید، نوع منبع نوری دستگاه اسپکتروفتومتر تأثیری بر اندازه‌گیری طیف مواد رنگزای فلورسنت ندارد.

۱۷۰- مختصات رنگی یک نمونه مات به‌وسیله دستگاه کالریمتر اندازه‌گیری شده است، مختصات رنگی آن پس از اعمال یک لایه شفاف پوشه و در نتیجه آن براق شدن مجدد با دستگاه مذکور اندازه‌گیری شده است، چه تفاوتی بین دو حالت اندازه‌گیری می‌توان پیش‌بینی کرد؟

۱) پس از اعمال شفاف پوشه، روشنایی اندازه‌گیری شده کمتر و خلوص آن بیشتر است.

۲) پس از اعمال شفاف پوشه، روشنایی اندازه‌گیری شده بیشتر و خلوص آن کمتر است.

۳) پس از اعمال شفاف پوشه، روشنایی و خلوص اندازه‌گیری شده، بیشتر است.

۴) تفاوتی بین دو حالت وجود ندارد.

۱۷۱- کدام‌یک، تعریف مناسب‌تری برای براقیت تباینی است؟

۱) تفاضل انعکاس پراکنده و انعکاس آیینه‌ای

۲) نسبت انعکاس پراکنده به انعکاس آیینه‌ای

۳) مجموع انعکاس پراکنده و انعکاس آیینه‌ای

۴) نسبت انعکاس کل به انعکاس آیینه‌ای

۱۷۲-

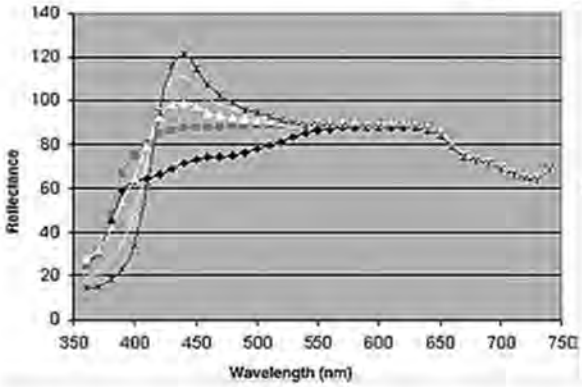

کدام مورد درخصوص منحنی‌های داده‌شده در شکل درست است؟

۱) نمونه‌های زرد با ته‌رنگ آبی

۲) نمونه‌های صدفی (پرلسنت) آبی

۳) نمونه‌های آبی از خلوص کم تا زیاد

۴) نمونه‌های سفید با مقادیر سفیدکننده نوری متفاوت

۱۷۳-

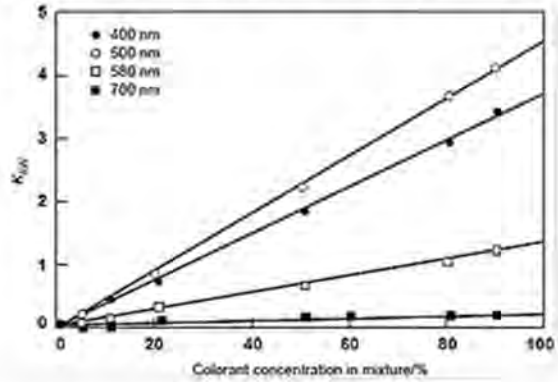

نمودار جذب یک رنگدانه برحسب غلظت در طول موج‌های مختلف به‌صورت شکل زیر است، از این نمودار چه مشخصه‌ای از این رنگدانه را می‌توان تحلیل کرد؟

۱) اکسید تیتانیوم است.

۲) رنگدانه‌ای با فام آبی است.

۳) رنگدانه‌ای با فام قرمز است.

۴) یک رنگدانهٔ فلورسنت است.

۱۷۴- با کمک گرفتن از اطلاعات کدام مقدار زیر، می‌توان تشخیص داد که نمونه موردِ بررسی، آکروماتیک هستند؟

۱) درخشندگی ۲) روشنایی ۳) خلوص ۴) فام

۱۷۵- موقعیت لوکوس طیفی در فضای CIExy با تغییر مشاهده‌کننده استاندارد، چه تغییری می‌کند؟

۱) به اندازه کوچکی تغییر می‌کند.

۲) مستقل از مشاهده‌کننده استاندارد بوده و ثابت است.

۳) به اندازه کوچکی تغییر می‌کند، اما جایگاه منابع نوری D65 و EE همواره ثابت است.

۴) به اندازه کوچکی تغییر می‌کند، اما جایگاه منبع نوری انرژی برابر (EE) همواره ثابت است

مواد رنگزای آلی:

۱۷۶- کدام ترکیب زیر، ویژگی یک ماده رنگزا (Colorant) دارای فام آبی است؟

۱) 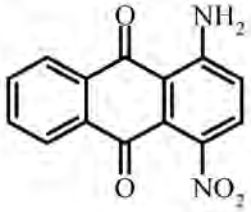

۲) 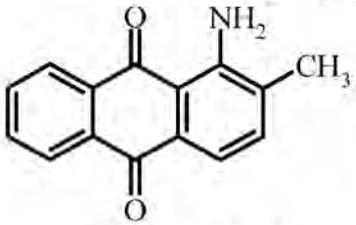

۳) 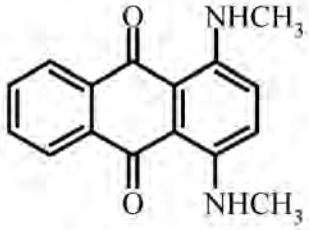

۴) 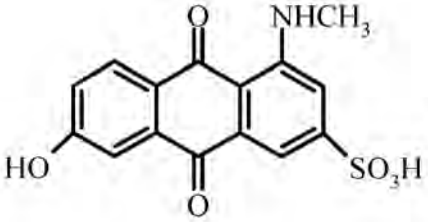

۱۷۷- کدام مورد درباره مواد رنگزای فلورسنتی، درست است؟

۱) حلال، اثری بر روی شدت یا طول موج نشر ندارد.
۲) دارای ساختار شیمیایی سخت و غیرمنعطف هستند.
۳) طول موج ماکزیمم جذب همیشه از طول موج ماکزیمم نشر بیشتر است.
۴) اگر جذب یک ماده با نشر ماده فلورسنتی همپوشانی داشته باشد، شدت فلورسنتی افزایش می‌یابد.

۱۷۸- کدام مورد درخصوص ماده رنگزای ایندیگو، درست است؟

۱) حضور استخلاف الکترون‌دهنده در مکان ۶، سبب اثر باتوکرومیک می‌شود.
۲) حضور استخلاف الکترون‌گیرنده در مکان ۵، سبب اثر هیپوکرومیک می‌شود.
۳) طول موج ماکزیمم جذب با تغییر حلال از تتراکلریدکربن به اتانول، کاهش می‌یابد.
۴) طول موج ماکزیمم جذب با تغییر حلال از تتراکلریدکربن به اتانول، افزایش می‌یابد.

۱۷۹- در سنتز کدام‌یک از ترکیبات زیر واکنش حذف گروه سولفونیک اسید با بخار آب، انجام می‌شود؟

۱) ۲ـ نفتل
۲) ۲ـ کلروتولوئن
۳) اسید پیکرامیک
۴) پاراکلروآنیلین

۱۸۰-

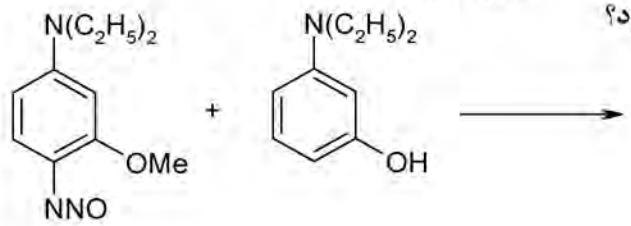

کدام محصول در واکنش روبه‌رو، تولید می‌شود؟

۱) 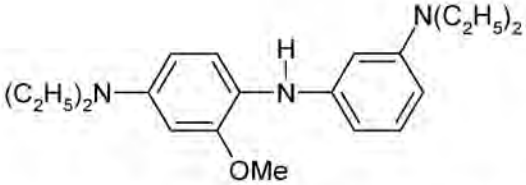

۲) 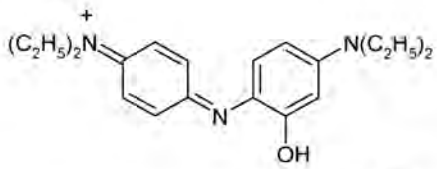

۳) 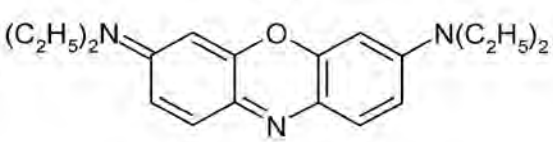

۴) 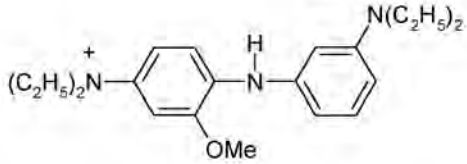

۱۸۱- از چه طریقی می‌توان یک ماده رنگزای مستقیم سبزفام با شفافیت و تمایل ذاتی جذب خوب نسبت به الیاف پنبه، تهیه کرد؟

۱) واکنش‌های دی‌آزوتاسیون و جفت شدن متوالی
۲) افزایش ماده رنگزای زردفام به یک ماده رنگزای آبی‌فام
۳) واکنش تری‌کلروترآزین با گروه‌های آنتراکینونی و آزو
۴) ایجاد گروه‌های کاتیونیک بر روی ترکیبات آزو یا آنتراکینونی

۱۸۲- از واکنش دو آمینوفنل با فسژن، کدام‌یک از موارد زیر به‌دست می‌آید؟

۱) 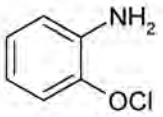

۲) 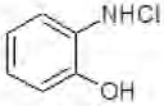

۳) 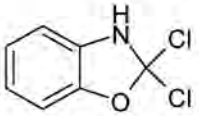

۴) 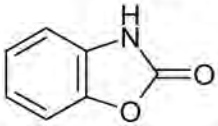

۱۸۳-

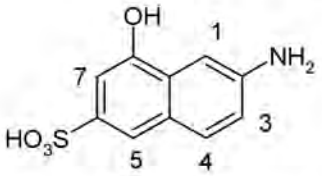

محل جفت شدن ترکیب زیر در تهیه مواد رنگزای آزو در محیط اسیدی، کدام است؟

۱) ۱
۲) ۳
۳) ۴
۴) ۷

۱۸۴- مناسب‌ترین pH در واکنش جفت شدن نمک‌های دی‌آزونیوم با آمین‌های آروماتیک، در چه محدوده‌ای قرار دارد؟

۱) ۲ تا ۴
۲) ۴ تا ۷
۳) ۹ تا ۷
۴) ۹ تا ۱۱

۱۸۵-

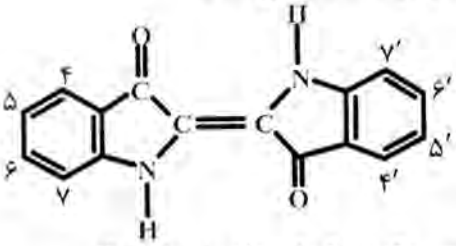

بیشترین اثر باتوکرومیک در مواد رنگزای ایندیگوئیدی، مربوط به چه استخلافی است؟

۱) دو گروه Cl در موقعیت ۶ و ′۶
۲) دو گروه Cl در موقعیت ۵ و ′۵
۳) دو گروه NO_2 در موقعیت ۵ و ′۵
۴) دو گروه OEt در موقعیت ۶ و ′۶

۱۸۶- اجزای کوپل‌شونده شاخص در تهیه رنگدانه‌های آزو زرد و نارنجی، کدام‌یک از موارد زیر است؟

۱) مشتقات آکریدون
۲) مشتقات پیران
۳) مشتقات استواستانیلید
۴) فنیل‌های استخلاف‌شده

۱۸۷-

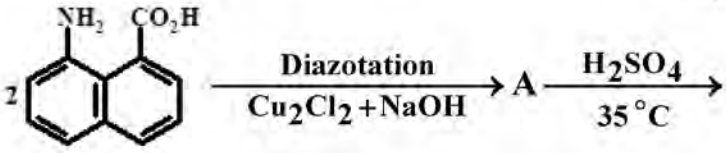

در واکنش زیر، A و B چه ترکیباتی هستند؟

۱) A = 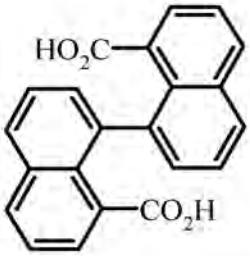

B = 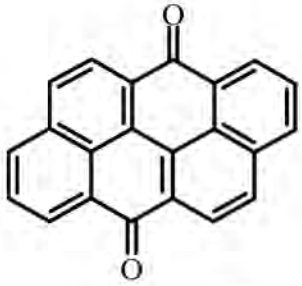

۲) A = 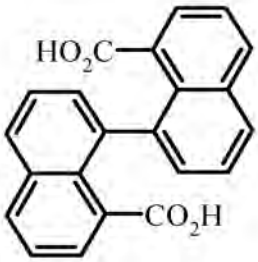

B = 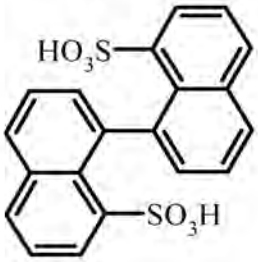

۳) A = 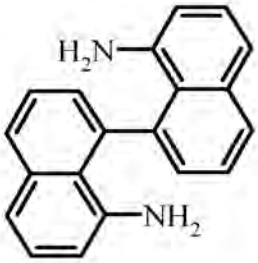

B = 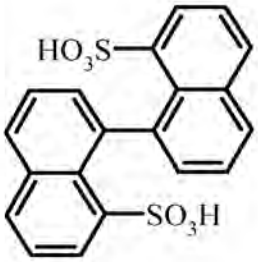

۴) A = 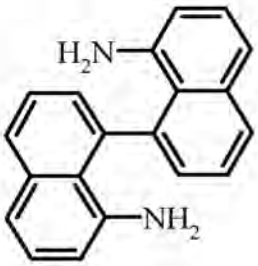

B = 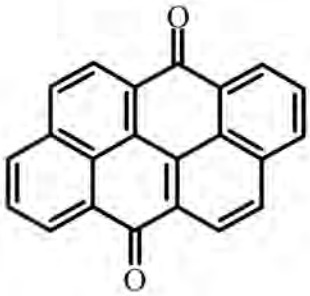

۱۸۸-

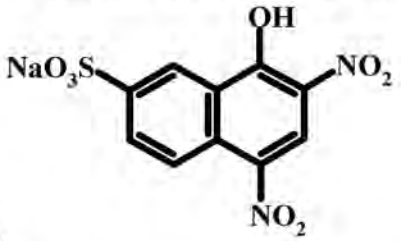

در فرایند سنتز ماده رنگزای نفتل بلو اس با فرمول زیر، ابتدا کدام ماده واسطه‌ای تشکیل می‌شود؟

۱) 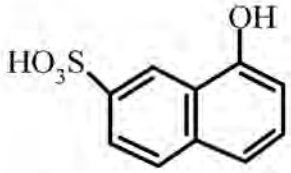

۲) 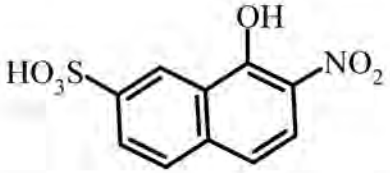

۳) 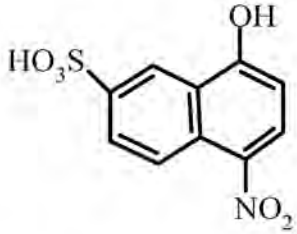

۴) 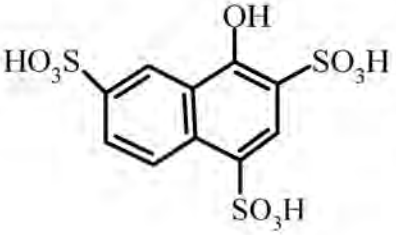

۱۸۹-

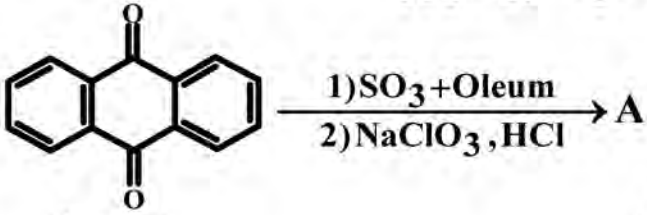

کدام مورد، محصول نهایی A در واکنش زیر است؟

۱) 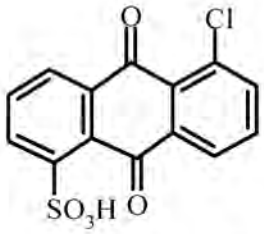

۲) 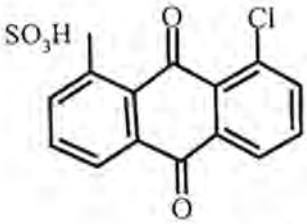

۳) 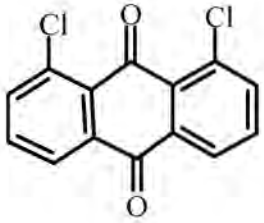

۴) 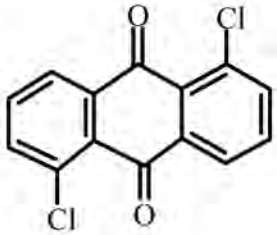

۱۹۰-

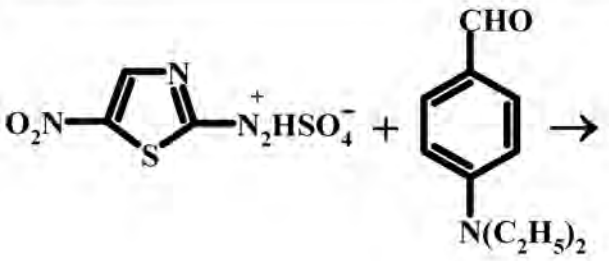

محصول واکنش روبه‌رو چیست؟

۱) 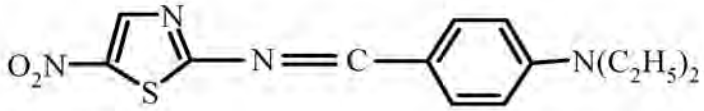

۲) 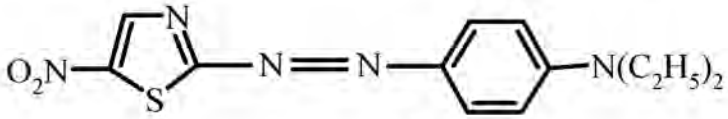

۳) 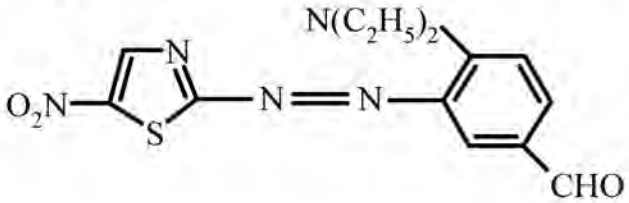

۴) 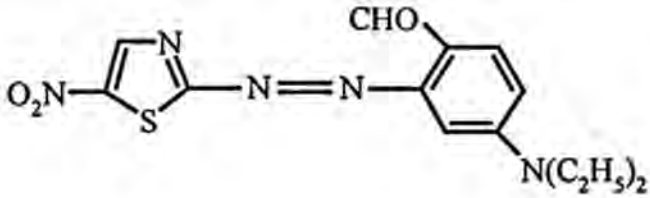

<u>شیمی و تکنولوژی پوشش‌های سطح (شیمی فیزیک پوشش سطح، چاپ و بسته‌بندی، رزین‌های پوشش سطح، خوردگی و پوشش‌های محافظ، مبانی پوشش‌های آلی):</u>

۱۹۱- اگر مایعی با کشش سطحی γ و دانسیته ρ در یک لوله موئین با شعاع r به اندازهٔ L صعود کند و زاویه تماس مایع و دیواره صفر باشد، کدام رابطه بیانگر ثابت لوله موئین است؟ (g = شتاب ثقل است.)

۱) $r.g$

۲) $4r.g$

۳) $\frac{r.g}{2}$

۴) $\frac{r.g}{4}$

۱۹۲- یک رنگدانه غیرآلی با دانسیته ۶ گرم بر سانتی‌مترمکعب، در آمیزه‌ای که رزین آن دانسیته ۱/۲ گرم بر سانتی‌مترمکعب دارد، به مقدار PHR ۵۰ ترکیب شده است. غلظت حجمی رنگدانه، چند درصد است؟

۱) ۵

۲) ۱۰

۳) ۲۰

۴) ۲۵

۱۹۳- عدد کروی یک رنگدانه به شکل مکعب، کدام است؟

۱) ۰/۵۲

۲) ۰/۷۴

۳) ۰/۸۱

۴) بستگی به اندازه ضلع مکعب و کره دارد و بدون اطلاع از آن، نمی‌توان محاسبه کرد.

۱۹۴- کدام مورد درخصوص کشش سطحی، درست است؟

۱) کشش سطحی مایع، با افزایش دما زیاد می‌شود.

۲) کشش سطحی، هم می‌تواند مثبت و هم می‌تواند منفی باشد.

۳) مؤلفه افقی فشار حاصل از کشش سطحی مایع، صفر است.

۴) مؤلفه افقی نیروی کشش سطحی در سطح مایع، صفر است.

۱۹۵- اختلاف فشار بین داخل و خارج یک قطره آب به شکل کروی که در هوا معلق است، از چه رابطه‌ای به‌دست می‌آید؟
(r = شعاع قطره و γ = کشش سطحی)

۱) $\Delta P = \frac{2\gamma}{r}$

۲) $\Delta P = \frac{4\gamma}{r}$

۳) $\Delta P = \frac{\gamma}{r}$

۴) $\Delta P = \frac{\gamma}{2r}$

۱۹۶- اگر مایعی با کشش سطحی γ_ℓ بر روی سطح جامدی با انرژی سطحی γ_S دارای کشش بین‌سطحی γ_I قرار گیرد، ضریب پخش از کدام رابطه به‌دست می‌آید؟

۱) $\gamma_S - \gamma_I + \gamma_\ell$

۲) $\gamma_S - \gamma_I - \gamma_\ell$

۳) $\gamma_S + \gamma_I - \gamma_\ell$

۴) $\frac{\gamma_S - \gamma_I}{\gamma_\ell}$

۱۹۷- کدام مورد، درست نیست؟

۱) در استفاده از جوهرهای کلد ـ ست (cold ـ set)، قیمت پایین بسیار اهمیت دارد.

۲) صمغ عربی (Arabic gum)، جهت محافظت سطح صفحات حامل تصویر استفاده می‌شود.

۳) در چاپ لیتوگرافی، لایهٔ نازک اکسید آلومینیم قسمت‌های غیرتصویری که آب‌گریز است را تشکیل می‌دهد.

۴) صفحاتی که در چاپ لیتوگرافی استفاده می‌شود، معمولاً بسیار نازک هستند (تقریباً ۰/۳ میلی‌متر).

۱۹۸- کدام مورد درخصوص تکنیک چاپ به روش الکتروفوتوگرافی، درست است؟

۱) شامل صفحه حرارتی است.

۲) شامل غلطک آنیلوکس است.

۳) حاوی کریستال پیزوالکتریک است.

۴) تولید تصویر با کمک سیلندر فوتوکانداکتیو انجام می‌شود.

۱۹۹- کدام رزین از ترشحات طبیعی سوسک‌لاک به‌دست می‌آید، دمای ذوب آن چند درجه سانتی‌گراد است و در چه حلالی حل می‌شود؟

۱) شلاک ـ ۷۰ تا ۸۰ ـ آب
۲) شلاک ـ ۷۵ تا ۸۵ ـ الکل
۳) رزین ـ ۷۰ تا ۸۰ ـ آب
۴) رزین ـ ۷۵ تا ۸۵ ـ الکل

۲۰۰- ضخامت مرکب در چاپ اسکرین، چند میکرون است؟

۱) ۲ تا ۳
۲) ۶ تا ۱۰
۳) ۸ تا ۳۰
۴) ۸ تا ۱۶

۲۰۱- در کدام تکنیک چاپ، نقاط تصویری و غیرتصویری براساس تفاوت در شیمی و فیزیک سطح متمایز می‌شوند؟

۱) لیتوگرافی ۲) فلکسوگرافی ۳) لترپرس ۴) گراور

۲۰۲- جوهرهای ..... و ..... خیلی کم به نرم‌کن نیاز دارند، چون روغن خشک‌شونده‌ای که در سامانه استفاده می‌شود، این نرمی را در سیستم ایجاد می‌کند.

۱) لترپرس ـ گراور
۲) لترپرس ـ فلکسوگرافی
۳) لیتوگرافی ـ گراور
۴) لیتوگرافی ـ لترپرس

۲۰۳- متداول‌ترین فرایندهای تولید رزین آلکید کدام‌اند؟

۱) فرایند اسید چرب و فرایند اسید کافت
۲) فرایند اسید چرب و فرایند الکل کافت
۳) فرایند الکل کافت و فرایند اسید کافت
۴) فرایند الکل کافت و فرایند اسید چرب ـ روغن

۲۰۴- درخصوص الکل‌های الکیله‌کننده آمینورزین‌ها، کدام مورد نادرست است؟

۱) هرقدر طول الکل الکیلاسیون کوتاه‌تر باشد، سرعت واکنش پخت بالاتر است.
۲) هرقدر طول الکل الکیلاسیون کوتاه‌تر باشد، آبگریزی فیلم نهایی کمتر است.
۳) هرقدر طول الکل الکیلاسیون بلندتر باشد، مقاومت آب‌وهوایی آمینورزین نهایی کمتر است.
۴) هرقدر طول الکل الکیلاسیون بلندتر باشد، موجب افزایش وزن مولکولی رزین و افزایش وزن اکی والان رزین می‌شود.

۲۰۵- یک رزین اپوکسی با استفاده از یک ترکیب دی‌آمین، پخت شده است. درصورتی‌که وزن مولکولی این دی‌آمین ۱۲۴ گرم بر مول و نسبت وزنی آن به رزین اپوکسی یک به شش باشد، اکی‌والان وزنی اپوکسی، چند گرم بر مول اپوکساید است؟

۱) ۱۷۰ ۲) ۱۸۶ ۳) ۲۰۰ ۴) ۲۲۰

۲۰۶- کدام رزین فنل فرمالدئید، دارای ساختار خطی بوده و pH محیط در طی سنتز آن، چگونه است؟

۱) رزول ـ قلیایی
۲) رزول ـ اسیدی
۳) نوولاک ـ قلیایی
۴) نوولاک ـ اسیدی

۲۰۷- مکانیزم سنتز و پخت رزین‌های پلی‌استر غیراشباع، به‌ترتیب، کدام است؟

۱) رشد مرحله‌ای ـ رشد زنجیری
۲) رشد مرحله‌ای ـ رشد مرحله‌ای
۳) رشد زنجیری ـ رشد زنجیری
۴) رشد زنجیری ـ رشد مرحله‌ای

۲۰۸- آزمون‌های مهم جهت کنترل پیشرفت واکنش در تولید آلکید رزین در اوائل و اواخر واکنش، به‌ترتیب، کدام است؟

۱) ویسکوزیته ـ عدد اسیدی
۲) عدد اسیدی ـ عدد هیدروکسیلی
۳) عدد اسیدی ـ ویسکوزیته
۴) ویسکوزیته ـ عدد هیدروکسیلی

۲۰۹- وقتی یک فلز دچار خوردگی می‌شود، کدام مورد باعث ایجاد مناطق آندی و کاتدی در آن می‌شود؟

۱) تغییرات دما در سطح فلز
۲) تفاوت در ریزساختار فلز
۳) قرارگیری یکنواخت در معرض محیط
۴) تغییرات رطوبت در سطح فلز

۲۱۰- غیرفعال (پسیو) شدن در خوردگی چیست؟

۱) روشی که زنگ‌زدگی سطح فلز تمیز می‌شود.

۲) فرایندی که در آن، فلز واکنش‌پذیرتر می‌شود.

۳) روشی که یک ماده با واکنش‌پذیری کمتر، روی سطح فلز قرار می‌گیرد.

۴) روشی که با ایجاد یک لایه اکسیدی منسجم از فلز، از خوردگی بیشتر آن جلوگیری می‌شود.

۲۱۱- برای وقوع خوردگی گالوانیکی، کدام دو عنصر باید وجود داشته باشد؟

۱) دو فلز با پتانسیل الکترودی و الکترولیت یکسان

۲) دو فلز با پتانسیل‌های الکترودی متفاوت و یک عایق

۳) دو فلز با پتانسیل الکترودی یکسان و الکترولیت متفاوت

۴) دو فلز با پتانسیل‌های الکترودی متفاوت و الکترولیت یکسان

۲۱۲- اگر پتانسیل الکترود فلزی نسبت به الکترود مرجع $\frac{Cu}{CuSO_4}$، برابر با $-1450\,mV$ باشد، این مقدار از پتانسیل نسبت به الکترود مرجع هیدروژن، چند میلی‌ولت است؟

۱) -1132 ۲) $+1132$

۳) -1250 ۴) $+1250$

۲۱۳- واکنش تعادلی زیر مفروض است. کدام‌یک از معادلات ترمودینامیکی زیر برای این واکنش، صادق است؟

$$\frac{1}{2}O_2 + 2H^+ + 2e^- \rightleftarrows H_2O$$

۱) $\frac{E_{H^+}}{H_2O} = -0/06 \times pH$

۲) $\frac{E_{H^+}}{H_2O} = 0/06 \times pH$

۳) $\frac{E_{H^+}}{H_2O} = 1/23 - 0/06 \times pH$

۴) $\frac{E_{H^+}}{H_2O} = -1/23 - 0/06 \times pH$

۲۱۴- مکانیزم کاهش سرعت خوردگی برای یک فلز، وقتی‌که لایه نازکی از پوشش آلی (بدون پیگمنت) بر روی آن اعمال می‌شود و در محیط خورنده قرار می‌گیرد، چگونه است؟

۱) در اثر کاهش سرعت نفوذ آب به فلز، کاهش سرعت خوردگی نیز اتفاق می‌افتد.

۲) مقاومت یونی در پوشش آلی، منجر به اختلال در واکنش‌های الکتروشیمیایی و کاهش سرعت خوردگی می‌شود.

۳) وابسته به چسبندگی بین پوشش آلی و فلز است که نقش تعیین‌کننده در کاهش سرعت خوردگی فلز را ایفا می‌کند.

۴) هرچه سرعت نفوذ آب از پوشش آلی و همچنین چسبندگی آن به فلز بیشتر باشند، کاهش بیشتری در سرعت خوردگی فلز ایجاد می‌گردد.

۲۱۵- کدام مورد، درست است؟

۱) سختی پلی‌ایزوسیانات آلیفاتیک از پلی‌ایزوسیانات آروماتیک، بیشتر است.

۲) مقاومت نوری پلی‌ایزوسیانات آروماتیک از پلی‌ایزوسیانات آلیفاتیک، بهتر است.

۳) مقاومت حرارتی پلی‌ایزوسیانات آروماتیک از پلی‌ایزوسیانات آلیفاتیک، بهتر است.

۴) واکنش‌پذیری پلی‌ایزوسیانات آلیفاتیک از پلی‌ایزوسیانات آروماتیک، بیشتر است.

۲۱۶- پیگمنت‌های پایه کرومات وقتی در پوشش‌های آلی استفاده می‌شوند، با چه مکانیزمی، فلز را در برابر خوردگی حفاظت می‌نمایند؟

۱) بازدارنده آندی
۲) بازدارنده کاتدی
۳) بازدارنده مخلوط
۴) سدگر (Barrier)

۲۱۷- کدام‌یک از عیوب زیر، به‌دلیل ضعف چسبندگی پوشش به سطح زیرآیند رخ می‌دهد؟

۱) تاول زدن
۲) گچی شدن
۳) حفره‌ای شدن
۴) پوسته کردن

۲۱۸- اصطلاح "Pot life" در فناوری پوشش‌ها، به چه چیزی اشاره دارد؟

۱) طول عمر یک پوشش وقتی در انبار قرار گیرد.
۲) حداکثر مدت نگهداری، قبل از اینکه پوشش تخریب شود.
۳) مدت زمانی‌که طول می‌کشد تا یک پوشش، خشک یا پخت شود.
۴) زمانی‌که در طی آن، یک سیستم دوجزئی قابل استفاده باقی می‌ماند.

۲۱۹- کدام‌یک از افزودنی‌های زیر، برای عملکرد بهینه باید تا حدی با سامانه ناسازگاری داشته باشد؟

۱) ترکننده
۲) ضدّکف
۳) دیسپرس‌کننده
۴) همترازکننده

۲۲۰- کدام عامل، سبب ضعیف بودن مقاومت نوری پوشش‌های اپوکسی است؟

۱) چگالی اتصالات عرضی بالا
۲) حضور گروه‌های آروماتیک
۳) حضور حلقه اپوکسی واکنش‌نداده
۴) حضور گروه‌های هیدروکسیل